DOMAINE PROFESSIONNEL

EPREUVE

EP1 2

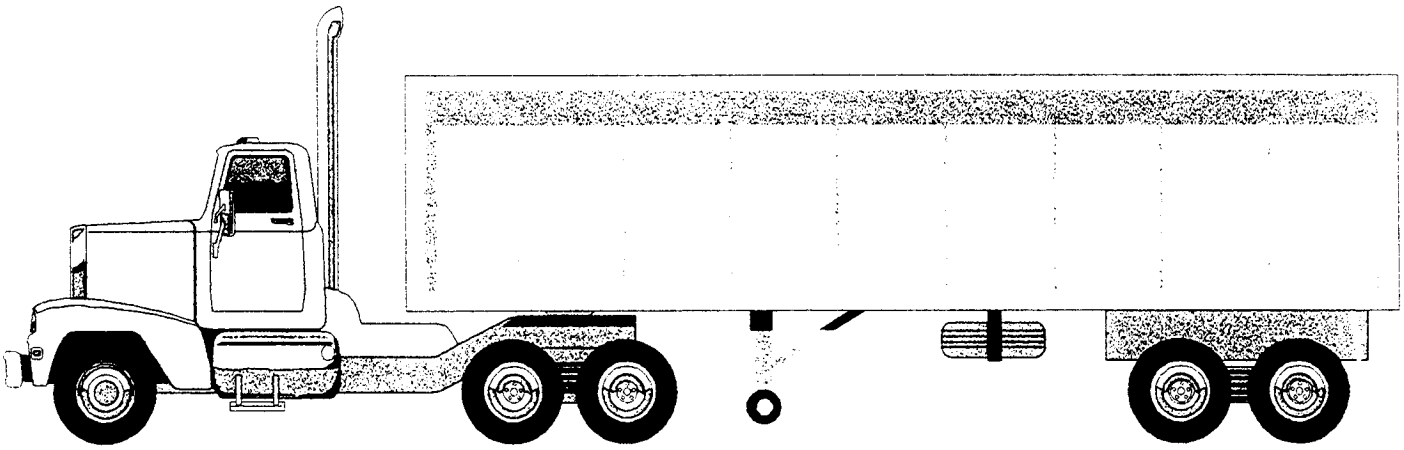

GROUPEMENT INTERACADEMIQUE II		
Temps alloué BEP : **4** heures CAP : **4** heures	Coëfficient : BEP : 3 CAP : 5	**SESSION 2001**
Echelle :	Note mini :	**BEP CONDUITE ET SERVICE DANS LE TRANSPORT ROUTIER CAP CONDUITE ROUTIERE**
Epreuve : EP 1 *TECHNOLOGIE*		
Ce sujet comporte : 12 feuilles	N° de la feuille : **1** / 12	**EPREUVE**

ON EXIGE

Question	Note	Exigences	Compétences
1	/ 5	Les calculs sont justes CU : 3 pts Nbr palettes : 2 pts	Rechercher des informations
2	/ 3	Les définitions doivent être cohérentes 1 pt pour chaque sous question	Rechercher des informations
3-1	/ 3	Il ne doit pas y avoir de document superflus - 0,5 pt par document erroné	Utiliser les documents
3-2	/ 5		
3-3	/ 8		
3-4	/ 1		
3-5	/ 3		
4	/ 4	Le document est correctement renseigné -0,5 pt par erreur ou manquant	Utiliser les documents
5	/ 5	Les tolérances sont indiquées sur le questionnaire 1 pt pour chaque sous question	Utiliser les documents
6	/ 6	Les calculs sont justes 4 pts pour les détails des calculs ; 1 pt pour le montant en F 1 pt pout le montant en Euro	Rechercher des informations
7	/ 9	Les calculs sont justes 2 pts pour le coût de revient du gas-oil du tracteur au Km 2 pts pour le coût de revient du gas-oil du groupe au Km 1 pt pour le total des charges variables 2 pts pour les charges fixes 2 pts pour le coût de revient au Km	Rechercher des informations
8	/ 8	Les calculs sont justes 2 pts pour le prix de revient parcours en charge 2 pts pour le prix de revient parcours à vide 2 pts pour le calcul du bénénfice 2 pts pour le prix de vente total	Rechercher des informations

TOTAL	/ 60	RESULTAT / 20

GROUPEMENT INTERACADEMIQUE II		
Temps alloué BEP : **4** heures CAP : **4** heures	Coëfficient : BEP : 3 CAP : 5	SESSION 2001
Echelle :	Note mini :	BEP CONDUITE ET SERVICE DANS LE TRANSPORT ROUTIER CAP CONDUITE ROUTIERE
Epreuve : EP 1 *TECHNOLOGIE*		
Ce sujet comporte : 12 feuilles	N° de la feuille : **2** / 12	EPREUVE

EXPLOITATION ET GESTION DU TRANSPORT

SITUATION PROFESSIONNELLE :

Vous avez 18 ans et vous venez de passer votre B.E.P. conduite et service avec succès. L'entreprise ci-dessous vous propose un C.D.I. (contrat à durée indéterminée)

CACHET COMMERCIAL DE L' ENTREPRISE :

SOCIETE DES TRANSPORTS ROBIN
SA au capital de 35 000 000 F
RCS ORLEANS B 058 850 983 - APE 515F
SIRET 058 850 983 00014

SIEGE SOCIAL :
Z.I. d' ORMES
45140 ORMES - BP 97
Tél : 02-38-74-65-98 Fax : 02-38-74-98-36

C.C.P. La SOURCE 1745-96 B
Domiciliation bancaire : Banque Populaire ORLEANS compte n° 0014-4587-58

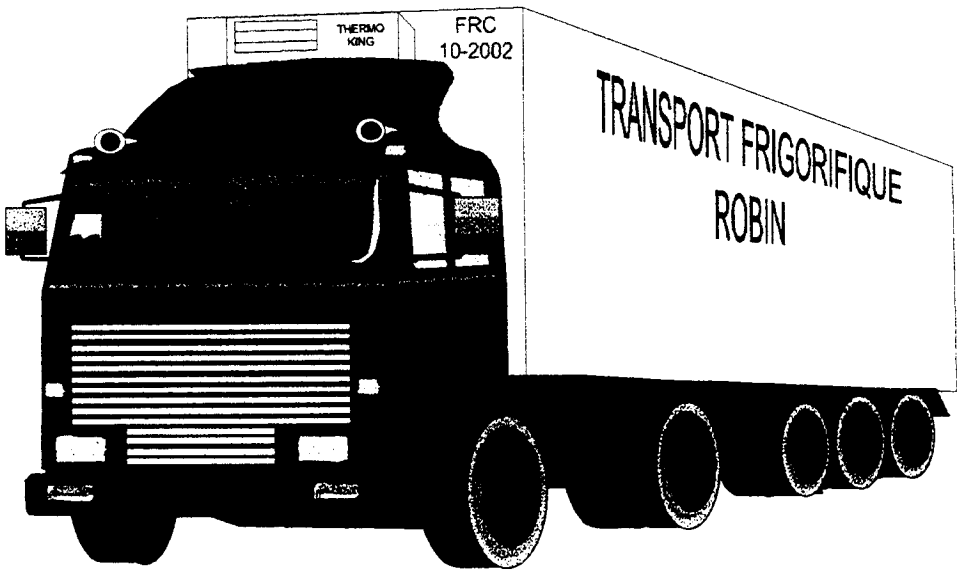

Cette entreprise met à votre disposition le véhicule suivant :

- voir cartes grises annexes 1et 2

GROUPEMENT INTERACADEMIQUE II		
Temps alloué BEP : **4** heures CAP : **4** heures	Coëfficient : BEP : 3 CAP : 5	**SESSION 2001**
Echelle :	Note mini :	**BEP CONDUITE ET SERVICE DANS LE TRANSPORT ROUTIER CAP CONDUITE ROUTIERE**
Epreuve : EP 1 *TECHNOLOGIE*		
Ce sujet comporte : 12 feuilles	N° de la feuille : **3** / 12	**EPREUVE**

CARACTERISTIQUES DE VOTRE VEHICULE :

1) Tracteur :

- contenance du réservoir 400 l
- consommation moyenne 36 l / 100 Km
- vitesse moyenne 70 Km / h
- prix du gas-oil 4,95 F T.T.C.
- le véhicule parcourt 100 000 Km / an

2) Semi-remorque :

- longueur utile 13,25 m
- largeur utile 2,47 m
- groupe frigo "THERMO-KING" ayant une consommation moyenne de gas-oil de 6 l à l'heure
- réservoir pour le groupe frigo 250 l
- inscription en bleu sur la semi F R C 10-2002

Pour vous familiariser avec l'entreprise et le véhicule, votre patron vous met en double, pour la 1ére semaine avec un conducteur expérimenté, agé de 38 ans.

TRAVAIL DEMANDE PAR L' ENTREPRISE :

Vous commencez votre métier le lundi 5 juin , et le travail qui vous est demandé avec votre collègue, est un ***parcours*** composé des transports suivant:

1er Transport :

Expéditeur : Entrepôts T.E.F. Z.I. des Compans **77160 PROVINS**
Chargement : produit laitier 30 europalettes (80x120) 700 Kg chacune
température imposée pour la marchandise + 6° C
Destinataire : Les Magasins Frugiers route de Cognac **17000 SAINTES**

2e Transport :

Expéditeur : Ent. Gourault 78, rue de la motte Z.I.; Nord **16000 ANGOULEME**
Chargement : le mardi 6 juin à 14 h, durée du chargement 2 h, déchargement 2h
- 25 T poids brut, de viande congelée
- température pour le transport - 20°
- sur rolls (80x80 h. 2m) 520 Kg chacun de poids brut

Destinataire : Toupargel 72, rue du Puy **06000 NICE** (ouverture 8h à 18 h)

3e Transport :

Expéditeur : Coopérative Agricole Place du Marché **26200 MONTELIMAR**
Chargement : 22 T de pêches température du transport + 4° C
Destinataire : M Tendron Marché Gare **18000 BOURGES**

QUESTIONS (*on demande*)

1°) Calculez les capacités de votre véhicule :

1-1 **C.U.** = _____

1-2 nbr. de palettes (80x120) sur le plancher- = _____

2°) Que signifient les inscriptions sur la semi :

2-1 **F.R.C.** = _____

_____

2-2 **10-2002** = _____

_____

2-3 Pourquoi en bleu = _____

_____

3°) Quels sont les documents obligatoires que vous devez avoir au départ d'Orléans:

3-1 Pour votre collègue conducteur : *(1 document par ligne)*

- _____
- _____
- _____
- _____

_____

3-2 Pour vous même, conducteur : *(1 document par ligne)*

- _____
- _____
- _____
- _____
- _____

_____

3-3 Pour le véhicule : *(1 document par ligne)*

- _____
- _____
- _____
- _____
- _____
- _____
- _____
- _____

3-4 Pour la coordination : *(1 document par ligne)*

- _____

_____

3-5 Pour la marchandise :

3-5-1 1er Transport : _____

3-5-2 2e Transport : _____

3-5-3 3e Transport : _____

4°) Choisissez parmi les annexes 3 - 4 - 5, le document marchandise qui correspond au 2e transport, et remplissez le *(transport terminé, distance parcourue +ou- 25 Km)*

5°) Vous utilisez les itinéraires les plus adaptés (autoroutes possible). Calculez les distances parcourues (départ et arrivée au siège social), pour :

5-1 1er transport (parcours en charge "+ *ou - 25 Km*") = _____

5-2 2e transport (parcours en charge " + *ou - 25 Km*") = _____

5-3 3e transport (parcours en charge "+ *ou - 25 Km*") = _____

5-4 Distance totale des parcours à vide "+ ou - 50 Km"

_____ + _____ + _____ + _____ = _____

5-5 Distance totale parcourue (+ ou - 125 Km)

_____ + _____ + _____ + _____ = _____

6°) Vous partez avec vos réservoirs à gas-oil pleins.

Votre patron calcula sur son ordinateur pour la totalité du trajet une distance de 2700 Km dont 2000 Km en charge. Vous avez la possibilité de brancher votre groupe Thermo King sur l'électricité, dès l'arrivée chez les clients, et que vous l'arrêtez lorsque vous êtes à vide.

6-1 D'après cette prévision, quelle somme d'argent en Francs ainsi qu'en Euro (1 Euro = 6,5 F) devez-vous demander à votre patron pour le payement du gas-oil manquant ? (indiquez vos calculs)

_____

_____

_____

_____

_____

_____

_____

_____

_____

_____

Montant de la somme en Francs = _____

Montant de la somme en Euro = _____

7°) Complétez le tableau permettant le calcul d'un coût de revient au Km (3 chiffres après la virgule), sachant que :

- les charges variables concernant :
  - le gas-oil (à calculer)
  - les pneus sont de = 0,506 F / Km
  - les lubrifiants sont de = 0,12 F / Km
  - l'entretien et les réparations sont de = 0,166 F / Km
- les charges fixes à l'année supportées par ce véhicule sont de 580 200 F

Les charges variables	
- gas-oil du véhicule	
- gas-oil du groupe	
- les pneus	
- les lubrifiants	
- l'entretien et les réparations	
Total charges variables	
- charges fixes	
Coût de revient au Km	

8°) Votre patron désire obtenir un bénéfice de 12 % sur le coût de revient. Vous avez parcouru 2 700 Km dont 2 000 en charge.

Quel sera le prix de vente total des 3 transports, que votre véhicule doit rapporter à l'entreprise ?

Complétez le tableau :

- parcours en charge	
- parcours à vide	
Coût de revient total des 3 transports	
Bénéfice 12 %	
Prix de vente total :	

ANNEXE 1

F

PREFECTURE DU LOIRET

N° IMMATRICULATION	DATE	DATE DE 1re MISE EN CIRCULATION
987 QE 45	**08/04/99**	**08/04/99**

NOM Prénom: **SOCIETE DES TRANSPORTS ROBIN**

NOM d'usage

DOMICILE: **Z.I. ORMES**

COMMUNE: **45140 ORMES**

GENRE	MARQUE	TYPE
TRR	**RENAULT**	**P1JK1145**

N° dans la SERIE du TYPE	CARROSSERIE	EN	PUISS.	Pl. ass.
H21HG154J132GHG	**PR SREM**	**GO**	**28**	**2**

LARG.	SURF.	POIDS T.C.	POIDS à vide	POIDS T.R.	Br.(dBA)	Rég. mot.(tr/mn)
2M50	**14M70**	**18T**	**6T55**	**44T**	**92**	**2875**

DATE et N° CERTIFICAT PRECEDENT

TAXE REGION **3 640,00 F**

TAXE PARAFISC.

TOTAL **3 640,00 F**

DATES VISITES TECHNIQUES (Application des articles R. 117.1 à R. 122 du Code de la Route)

08/04/99	08/04/00	08/04/01	08/04/02	

Pour le Préfet
Le Chef da Cabinet
Bureau délégué

ANNEXE 2

F

PREFECTURE DU LOIRET

N° IMMATRICULATION	DATE	DATE DE 1re MISE EN CIRCULATION
6987 QF 45	**08/04/99.**	**08/04/99**

NOM Prénom: **SOCIETE DES TRANSPORTS ROBIN**

NOM d'usage

DOMICILE: **Z.I. ORMES**

COMMUNE: **45140 ORMES**

GENRE	MARQUE	TYPE
SME	**TRAILOR**	**S547BG4**

N° dans la SERIE du TYPE	CARROSSERIE	EN	PUISS.	Pl. ass.
GH5FG555G541GGI	**FRIGORIFIQUE**			

LARG.	SURF.	POIDS T.C.	POIDS à vide	POIDS T.R.	Bi.(dBA)	Rég. mot.(tr/mn)
2M60	**33M10**	**34T**	**8T85**			

DATE et N° CERTIFICAT PRECEDENT

TAXE REGION	
TAXE PARAFISC.	
TOTAL	

DATES VISITES TECHNIQUES (Application des articles R. 117.1 à R. 122 du Code de la Route)

08/04/99	08/04/00	08/04/01	08/04/02	

Pour le Préfet
Le Chef da Cabinet
Bureau délégué

ANNEXE 3

4 Souche à **conserver**
*Countefoil to be **kept***

LETTRE DE VOITURE INTERNATIONALE
INTERNATIONAL CONSIGNMENT NOTE

0000401

CMR

Ce transport est soumis, nonobstant toute clause contraire, à la Convention relative au contrat de transport international de marchandises par route (CMR)

This carriage is subject, notwithstanding any clause to the contrary, to the Convention on the Contract for the international Carriage of goods by road (CMR)

1 Expéditeur (nom, adresse, pays)
Sender (name, address, country)

HEURE ARRIVÉE : HEURE DÉPART :

2 Destinataire (nom, adresse, pays)
Consignee (name, address, country)

HEURE ARRIVÉE : HEURE DÉPART :

3 Lieu prévu pour la livraison de la marchandise (lieu, pays)
Place of delivery of the goods (place, country)

4 Lieu et date de la prise en charge de la marchandise (lieu, pays, date)
Place and date of taking over the goods (place, country, date)

5 Documents annexés
Documents attached

16 Transporteur (nom, adresse, pays)
Carrier (name, address, country)

17 Transporteurs successifs (nom, adresse, pays)
Successive carriers (name, address, country)

18 Réserves et observations du transporteur
Carrier's reservations and observations

6 Marques et numéros Marks and Nos	7 Nombre des colis Number of packages	8 Mode d'emballage Method of packing	9 Nature de la marchandise Nature of the goods	10 N° statistique Statistical number	11 Poids brut kg Gross weight in kg	12 Cubage m3 Volume in m3

PALETTES: CHARGÉES CHEZ L'EXPÉDITEUR | REMISES À L'EXPÉDITEUR | LIVRÉES AU DESTINATAIRE | RENDUES PAR LE DESTINATAIRE | NON RENDUES À L'ÉXPÉDITEUR

Classe / Class — Chiffre / Number — Lettre / Letter — (ADR*)

13 Instructions de l'expéditeur
Sender's instructions

19 Conventions particulières
Special agreements

14 Prescriptions d'affranchissement
Instructions as to payment for carriage
☐ Franco / Carriage paid
☐ Non franco / Carriage forward

20 A payer par To be paid by :	Expéditeur Senders		Monnaie / Currency		Destinataire Consignee	
Prix de transport Carriage charges :						
Réductions Deductions						
Solde / Balance						
Suppléments Supplem charges Frais accessoires Other charges :						
TOTAL						

21 Établie à / Established in — le / on — 19

15 Remboursement / Cash on delivery

22 Signature et timbre de l'expéditeur / Signature and stamp of the sender

23 Signature et timbre du transporteur / Signature and stamp of the carrier

24 Marchandises reçues / Goods received
Lieu / Place — le / on — 19
Signature et timbre du destinataire / Signature and stamp of the consignee

A remplir sous la responsabilité de l'expéditeur / To be completed on the sender's responsability 1 - 15 / Les parties encadrées de lignes grasses concernent le transporteur / The spaces framed with heavy lines must be filled in by the carrier 19 + 21 + 22.

* In case of dangerous goods mention, besides the possible certification, on the last line of the column the particulars of the class, the number and the letter, if any.

FOTOTRAINS / IMAGES

GROUPEMENT INTERACADEMIQUE II		
Temps alloué BEP : **4** heures CAP : **4** heures	BEP : 3 Coëfficient : CAP : 5	**SESSION 2001**
Echelle :	Note mini :	**BEP CONDUITE ET SERVICE DANS LE TRANSPORT ROUTIER CAP CONDUITE ROUTIERE**
Epreuve : EP 1 *TECHNOLOGIE*		
Ce sujet comporte : 12 feuilles	N° de la feuille : **10**/ 12	**EPREUVE**

ANNEXE 4

LETTRE DE VOITURE
TRANSPORTS DE LOTS
obligatoire pour tout envoi de 3 tonnes et plus à 150 km et plus.

FEUILLET N° 1
à remettre à l'EXPÉDITEUR
après le chargement

EMPLACEMENT CODE BARRES

NUMERO 19083934

CNR
Comité National Routier

IDENTIFICATION

EMPLACEMENT DU TIMBRE TRANSPORT

TRANSPORTEUR (cachet de l'entreprise)

DOCUMENT ETABLI LE :

N° de commande et/ou devis accepté :

Ref. transporteur :

Immatriculation : Véhicule(s) moteur / Remorque(s) ou semi-remorque(s)

DISTANCE

DONNEUR D'ORDRE (CLIENT OU COMMISSIONNAIRE) :
Raison sociale :
Localité : Dept :
N° de commande :
Autres références :

INSTRUCTIONS DU TRANSPORTEUR AU(X) CONDUCTEUR(S) *(itinéraire sommaire, heure et lieu de début de mission, et prise d'ordre éventuelle en cours de mission)*

MARCHANDISES

Nombre	Nature de la marchandise	Poids - volume - mètre linéaire déclaré par le remettant

MARCHANDISES DANGEREUSES
L'EXPEDITION CONTIENT DES MATIERES DANGEREUSES SELON ATMDR : ADR DECLARATION JOINTE OBLIGATOIRE
☐ OUI ☐ NON

TRANSPORT SOUS TEMPERATURE DIRIGEE
☐ OUI ☐ NON

DOCUMENTS ANNEXES ET/OU PRECISIONS COMPLEMENTAIRES :

CHARGEMENT

RAISON SOCIALE :
Adresse
Ville Dept
Référence
Observations particulières ou réserves :

Date et heure d'arrivée au lieu de chargement le à h
Date et heure de départ du véhicule chargé libéré le à h
Nom du conducteur : signature
Nom du remettant (1) signature

DÉCHARGEMENT

RAISON SOCIALE :
Adresse
Ville Dept
Référence
Observations particulières ou réserves :

Date et heure d'arrivée au lieu de déchargement le à h
Date et heure de départ du véhicule déchargé libéré le à h
Nom du conducteur : signature
Nom du destinataire (1) signature

PRESTATIONS ANNEXES (2)

EXÉCUTÉES AU CHARGEMENT	EXÉCUTÉES AU DÉCHARGEMENT	PALETTES
		Type : ☐ 80/120 ☐ 100/120 ☐ Europe ☐ Autres :
NON CONVENUES (3)	NON CONVENUES (3)	Autres supports : ☐ Rolls ☐ Bacs ☐ Autres
Nom du demandeur (1) : signature	Nom du demandeur (1) : signature	☐ ORIGINE :
		CHARGÉES CHEZ L'EXPÉDITEUR
		RENDUES A L'EXPÉDITEUR
		LIVRÉES AU DESTINATAIRE
		RENDUES PAR LE DESTINATAIRE
		☐ RESTITUTION FINALE :

(1) Le refus non motivé de signature engage la responsabilité du remettant ou du destinataire (loi n° 95 96 du 1.02.95 art. 26) (2) Autres que la conduite du véhicule la préparation de celui-ci aux opérations de chargement et déchargement et la mise en œuvre des matériels spécialisés attachés au véhicule (3) Prestations annexes susceptibles d'engager la responsabilité de l'entreprise bénéficiaire (Loi n° 95 96 du 1.02.95 art. 27)

MODÈLE DÉPOSÉ CNR - REPRODUCTION INTERDITE. Arrêté du 19 mai 1987 modifié. Art. 19 : L'action des lettres de voiture : transports de lots : émission des carnets et leur mise à disposition des entreprises sont assurées, sous le contrôle du ministre chargé des transports, par le Comité National Routier

GROUPEMENT INTERACADEMIQUE II		
Temps alloué BEP : **4** heures CAP : **4** heures	Coëfficient : BEP : 3 CAP : 5	**SESSION 2001**
Echelle :	Note mini :	**BEP CONDUITE ET SERVICE DANS LE TRANSPORT ROUTIER CAP CONDUITE ROUTIERE**
Epreuve : EP 1 *TECHNOLOGIE*		
Ce sujet comporte : 12 feuilles	N° de la feuille : **11** / 12	**EPREUVE**

ANNEXE 5

SOUCHE

FEUILLE D'EXPÉDITION N° _____

REGISTRE N° _____ DATE _____

EXPÉDITEUR _____

Adresse _____ Zone

Lieu de chargement _____ Dép' _____

TRANSPORTEUR _____

Véhicule N° _____

Licence N° _____ ZL - ZC - CA (1) _____

Feuille de route N° _____

CONTRAT N° _____

TRACTION _____ F ou _____ %

DESTINATAIRE _____

Adresse _____ Zone

Lieu de destination _____ Dép' _____

Distance | N° appairage

MARQUES ET NUMÉROS	NOMBRE	DÉSIGNATION DES MARCHANDISES	POIDS	PRIX - TONNE	PRIX TOTAL

CLAUSE LIMITATIVE DE RESPONSABILITÉ – Notre responsabilité de commissionnaire de transport pour pertes, avaries ou retards est strictement limitée à celle encourue par les voituriers ou mandataires substitués, auxquels nous nous adressons pour l'exécution de notre mandat.

Dans tous les cas où pour une cause quelconque notre responsabilité propre de commissionnaire de transport serait engagée, elle serait strictement limitée aux conditions :

- de l'article 40 des C.G.A.T.R.M. pour les trafics nationaux tarifés ;
- de la C.M.R. pour les trafics internationaux.

Les réserves éventuelles, pour être recevables, devront être confirmées par lettre recommandée ou acte extra-judiciaire dans les 3 jours, (non compris les jours fériés) de la date de réception des marchandises, conformément à l'article 105 du Code de Commerce.

Lorsque le montant de la T.V.A. n'est pas indiqué, le présent récépissé ne constitue pas facture pour le redevable.

Dans ce cas le montant de la T.V.A. sera porté sur notre facture ultérieure.

NOMBRE DE CHARGEMENTS

ACCORD TARIFAIRE N°

PRIX SELON FACTURE

VALEUR DÉCLARÉE

POSTE FRONTIÈRE

Reçu les marchandises en bon état.

A _____ h. _____ le _____

TRANSPORT .....

Enregistrement .....

Montant hors T.V.A. ...

T.V.A.

Incidence

Montant T.T.C. .....

Débours .....

Remboursement .....

TOTAL A ENCAISSER ..

TOTAL (1) - Port Payé - Encaissable sur facture - Encaissable à l'arrivée

(1) Rayer les mentions inutiles.

Modèle agréé par le Ministre des Transports par décision TRM/R N° 5 du 17 Avril 1972

IMP. NOUVELLE CREIL

GROUPEMENT INTERACADEMIQUE II		
Temps alloué BEP : **4** heures CAP : **4** heures	Coëfficient : BEP : 3 CAP : 5	SESSION 2001
Echelle :	Note mini :	BEP CONDUITE ET SERVICE DANS LE TRANSPORT ROUTIER CAP CONDUITE ROUTIERE
Epreuve : EP 1 *TECHNOLOGIE*		
Ce sujet comporte : 12 feuilles	N° de la feuille : **12** / 12	EPREUVE