BTS
AMENAGEMENT ET FINITIONS

Epreuve E 5
Sous épreuve E 5.2
Recherche de solutions constructives

DOCUMENTS TECHNIQUES

Vous disposez :

DT1 : plans et coupe (10 à 12)

Des plans	- Plan du R. C.	1 page A3
	- Coupe AA et pignons	1 page A3
	- Façades	1 page A3

DT2 : CCTP (13 à 18)

- Extrait du lot 1 : V.R.D. - Gros œuvre - maçonnerie - Carrelage	3 pages
- Lot 2 : Doublages - Faux plafonds	2 pages
- Lot 5 : Menuiserie Extérieure P.V.C. - Alu - Vitrerie - Occultation	2 pages

DT3 : Thermique (19 à 26)

Données complémentaires en thermique

Extraits des règles de calcul TH-U
- Fascicule 1 : $U_{Bât}$
- Fascicule 4 : Parois opaques
- Fascicule 5 : Ponts thermiques

DT4 : Acoustique et solutions constructives (27 à 39)

Fiches techniques des W-C. suspendus

Fiches techniques des cloisons sur ossatures métalliques

Mise en œuvre des cloisons sur ossatures métalliques

Documents techniques

PLANS

DT1

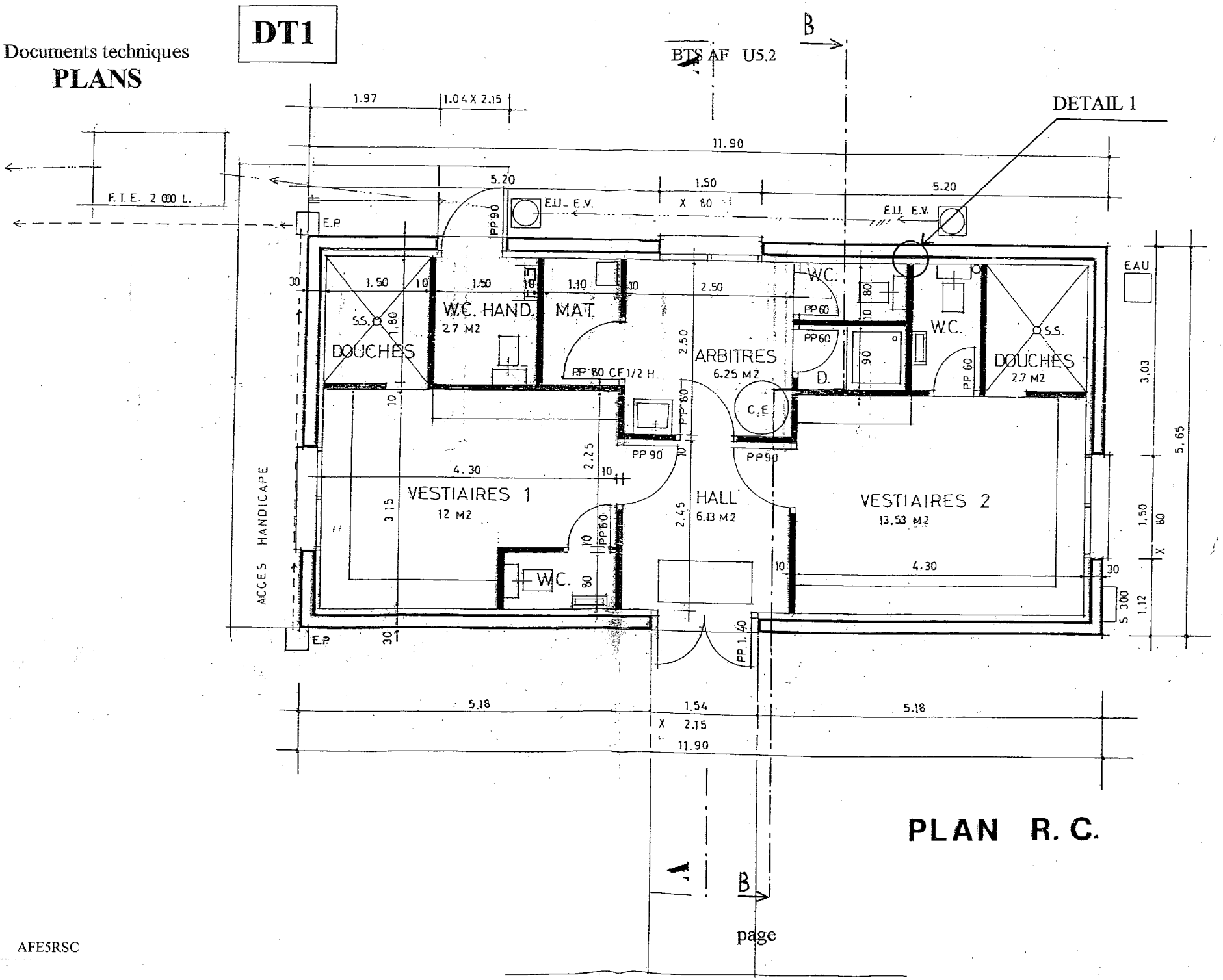

PLAN R. C.

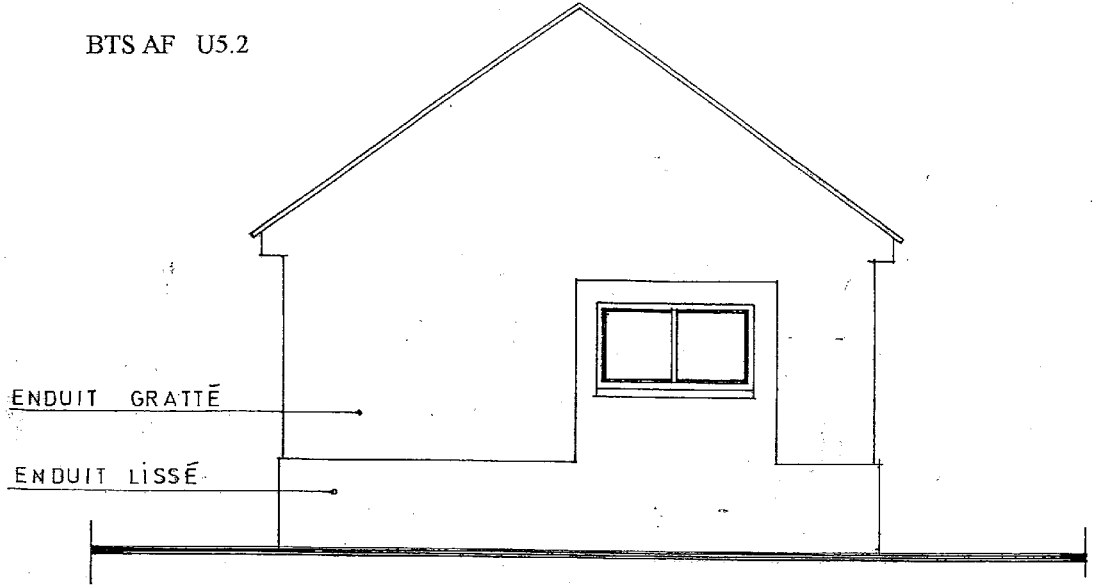

PIGNON SUD

COUPE A A

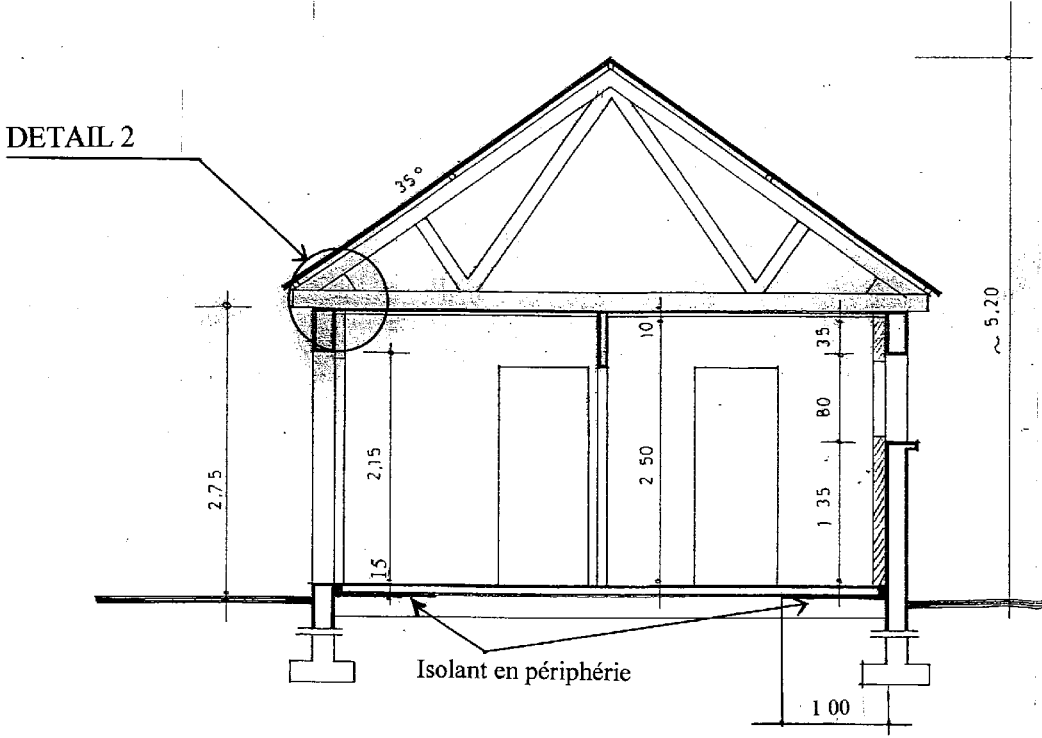

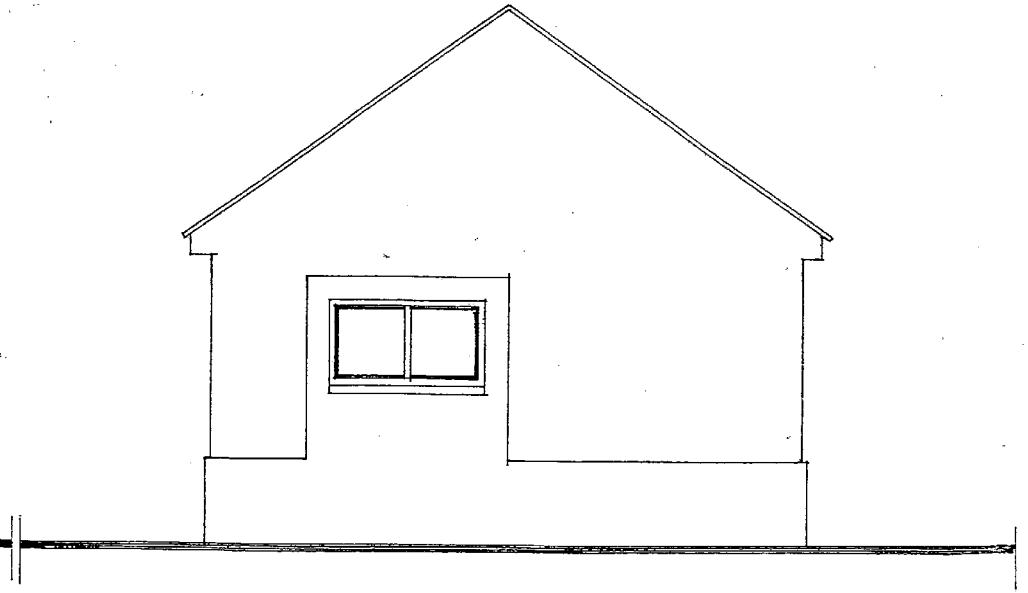

PIGNON NORD

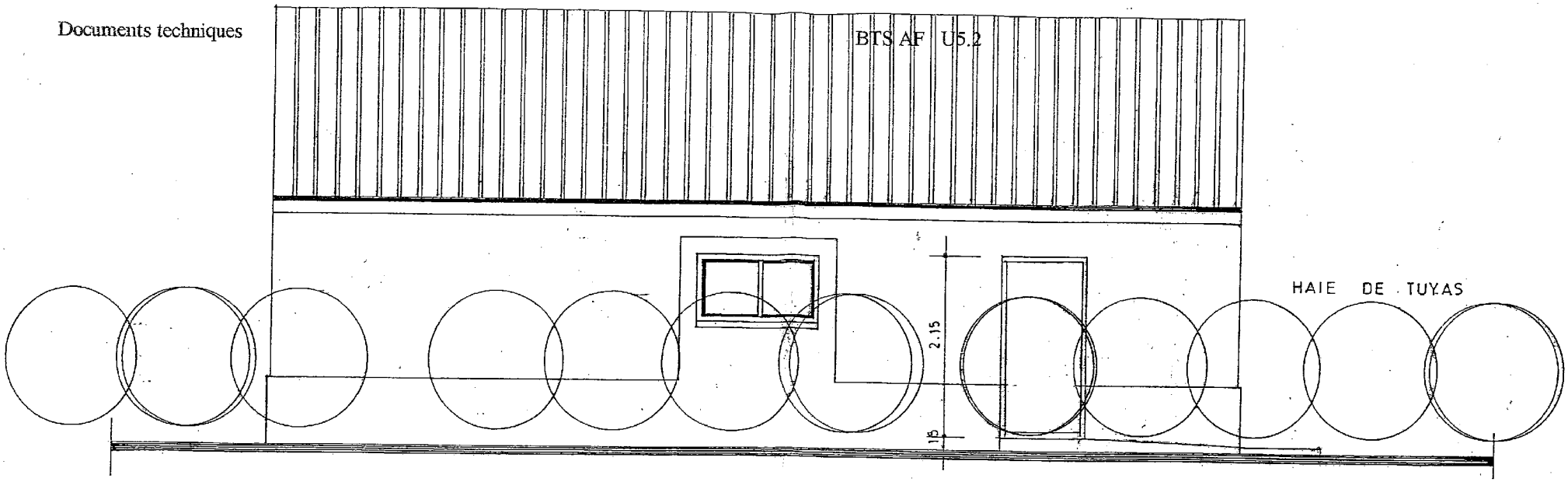

FACADE OUEST

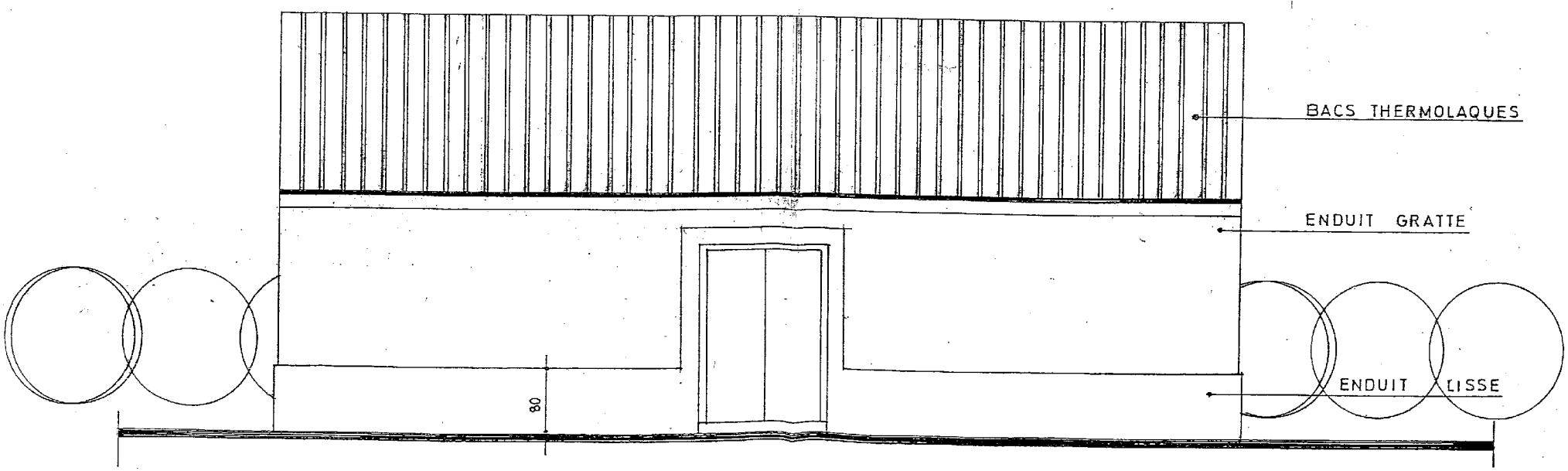

FACADE EST