1 -

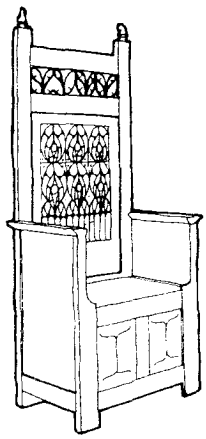

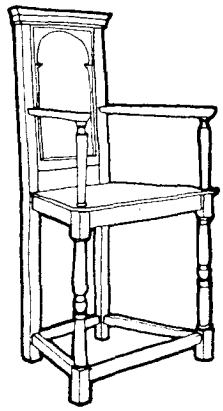

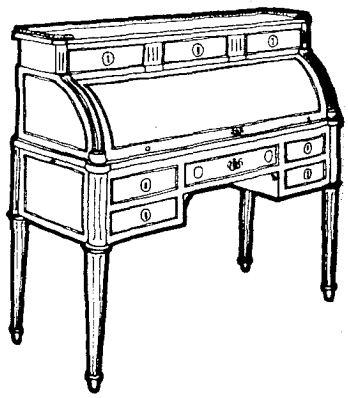

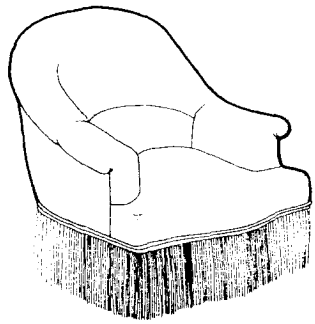

Nommez et situez le style ou le siècle des meubles ci-dessous_____4points

Groupement inter académique II	Session 2005		Facultatif : code	
Examen et spécialité CAP Arts du bois Sculpteur-Ornemaniste				
Intitulé de l'épreuve E2.4 Histoire des styles des arts du bois				
Type SUJET	Facultatif : date et heure	Durée 1h30	Coefficient 1	N° de page / total 1/4

2 -

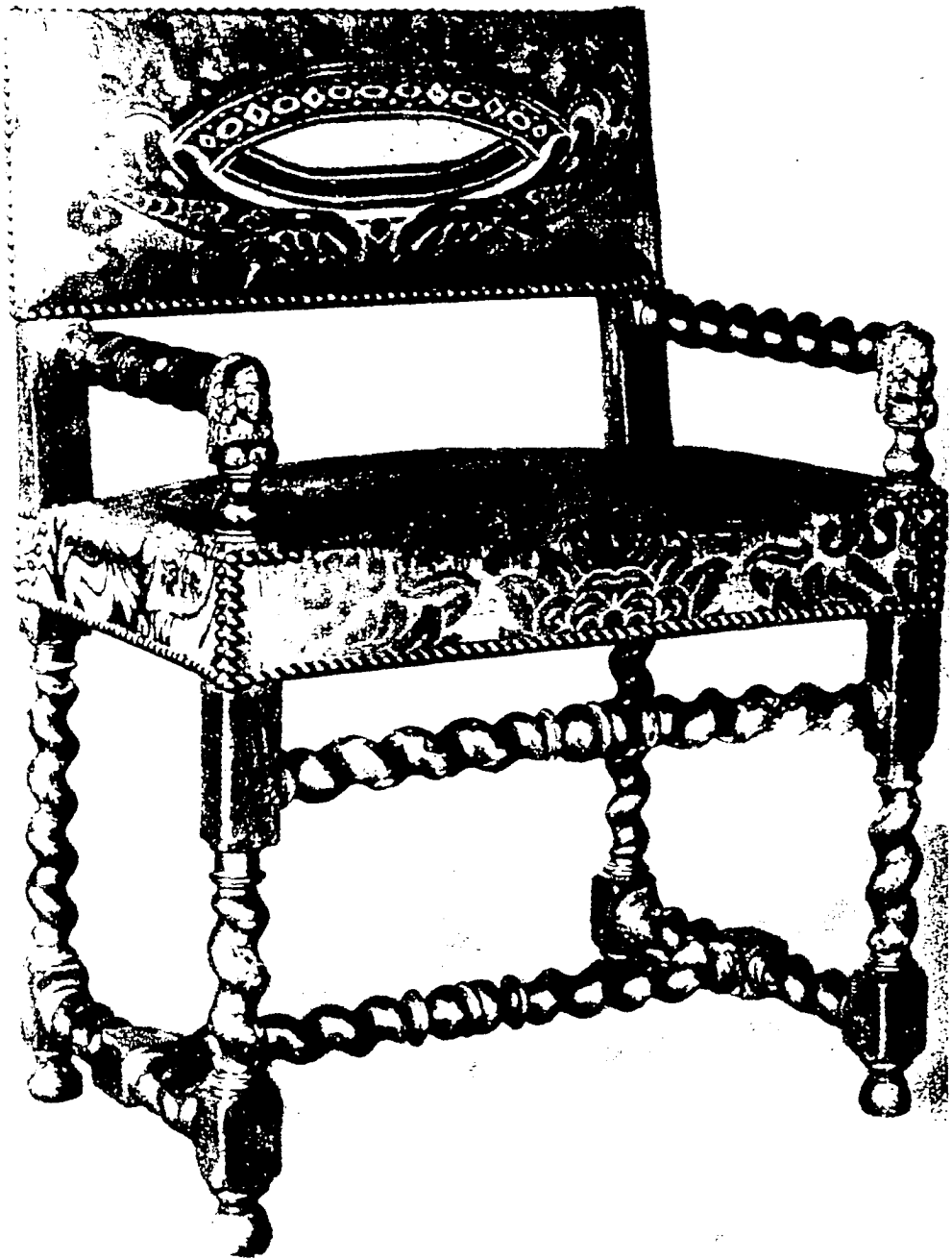

Faites la description du fauteuil Louis XIII ci-dessous_____5pts

3 -

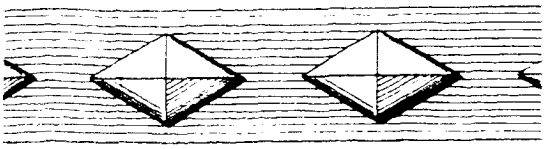

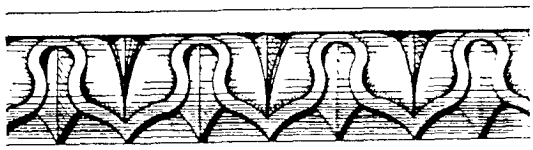

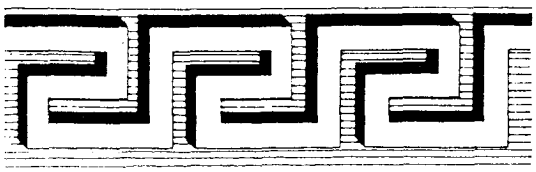

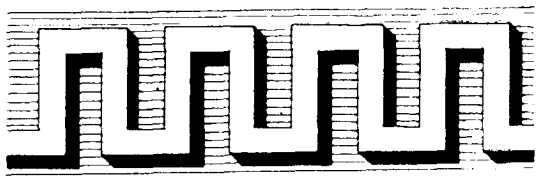

Nommez les frises situées ci-dessous_____ 4points

4 -

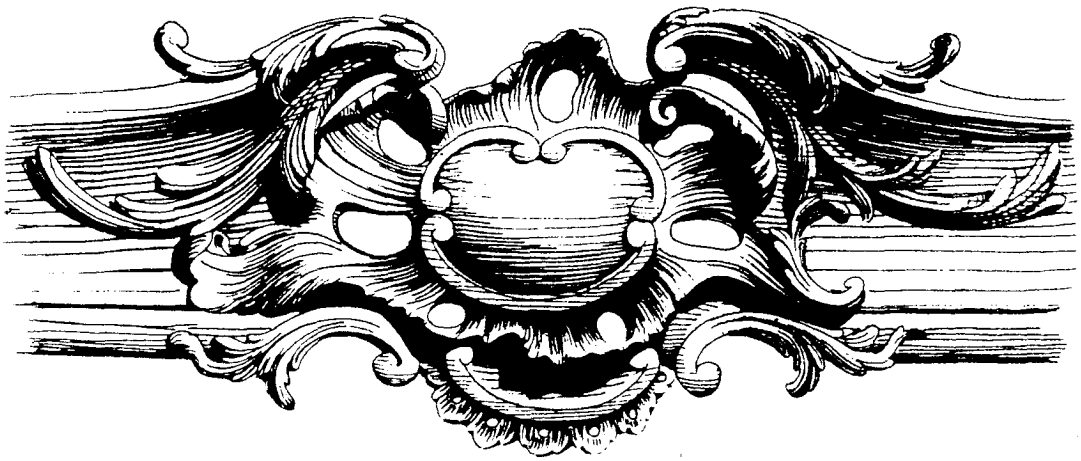

Situez le cartouche ci-dessous_____1 point

5 - Que signifie : "à crosse" ou "à cornes" pour un dossier_____2 points

6 -

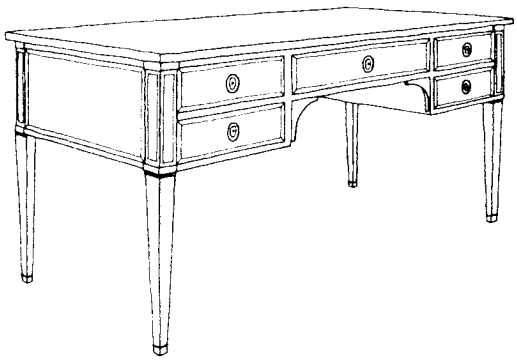

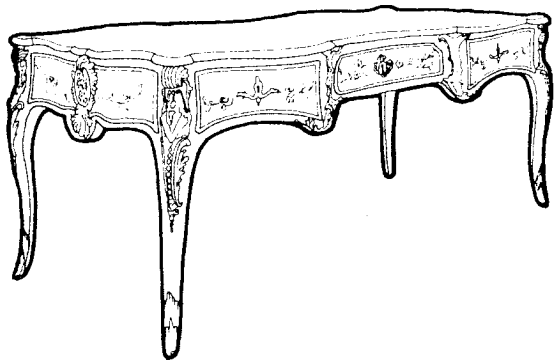

Situez le siècle ou le style des deux bureaux ci-dessous_____2 points

7 - Qu-est ce qu'un "mascaron" ?_____1 points

8 - Qu-est ce qu'une "Cariatide" ?_____1 points