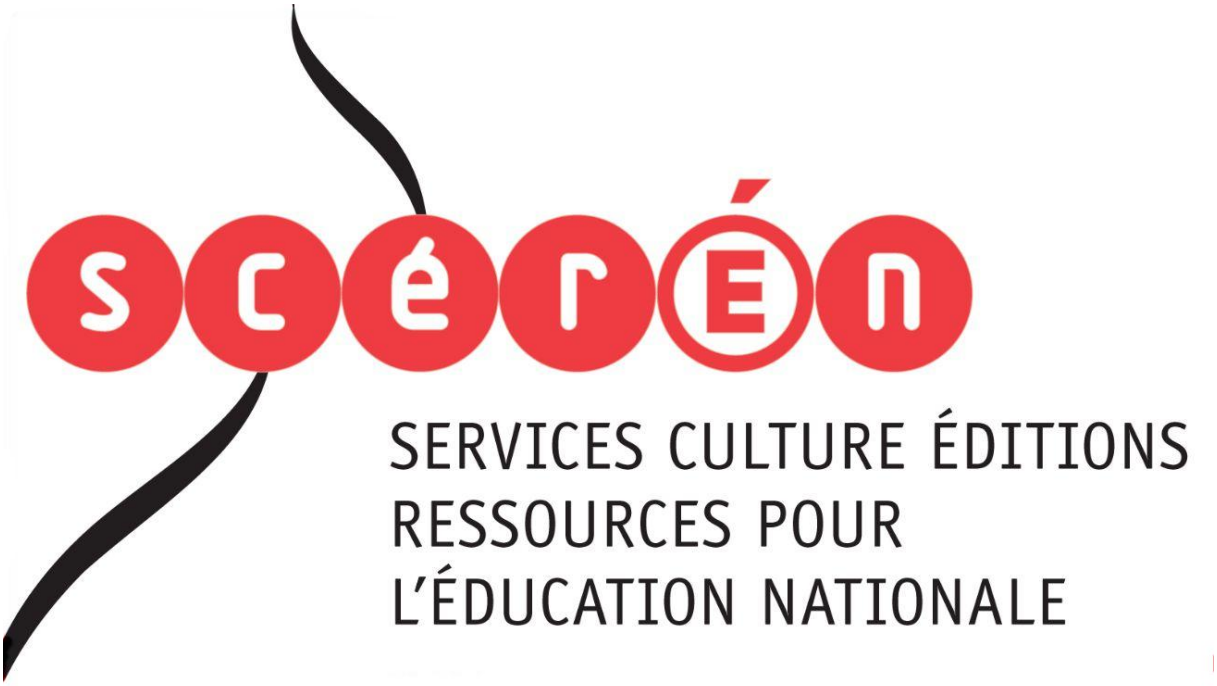

Ce document a été numérisé par le CRDP de Clermont-Ferrand

pour la

Base Nationale des Sujets d'Examens de l'enseignement professionnel

Ce fichier numérique ne peut être reproduit, représenté, adapté ou traduit sans autorisation.

Brevet Professionnel
"SERRURERIE - METALLERIE"

SESSION 2013

DOSSIER TECHNIQUE

E.1 – Etude, préparation, suivi d'un ouvrage (U.10)

Base Nationale des Sujets d'Examens de l'enseignement professionnel
Réseau SCEREN

- Le candidat devra restituer ce dossier à l'issue de l'épreuve.

Présentation du Thème

Ce dossier comporte 16 pages numérotées de :
DT 1 / 16 à DT 16 / 16

PLAN DE MASSE

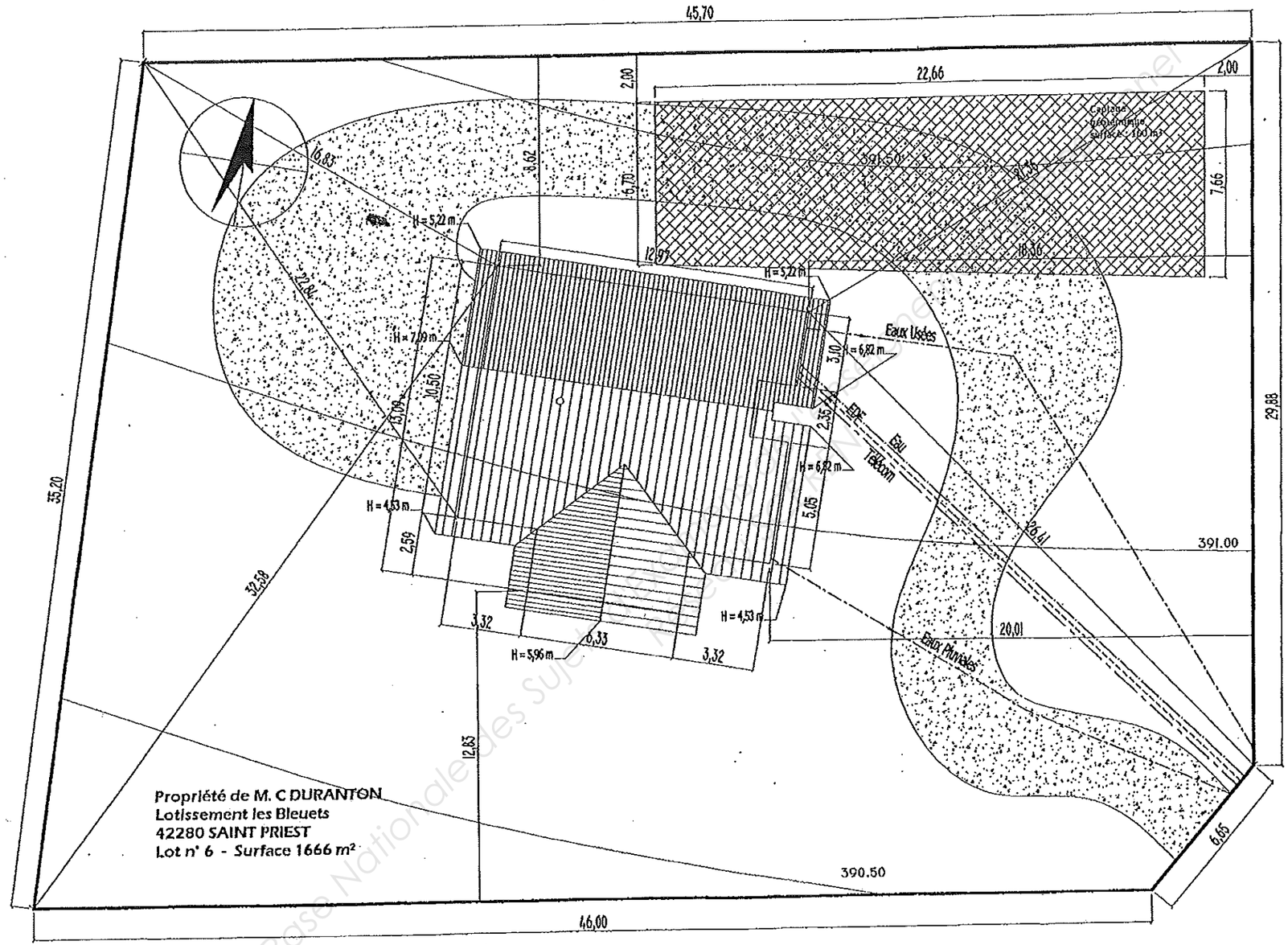

Echelle 1:200

Base Nationale des Sujets d'Examens de l'enseignement professionnel

PLAN NIVEAU -1

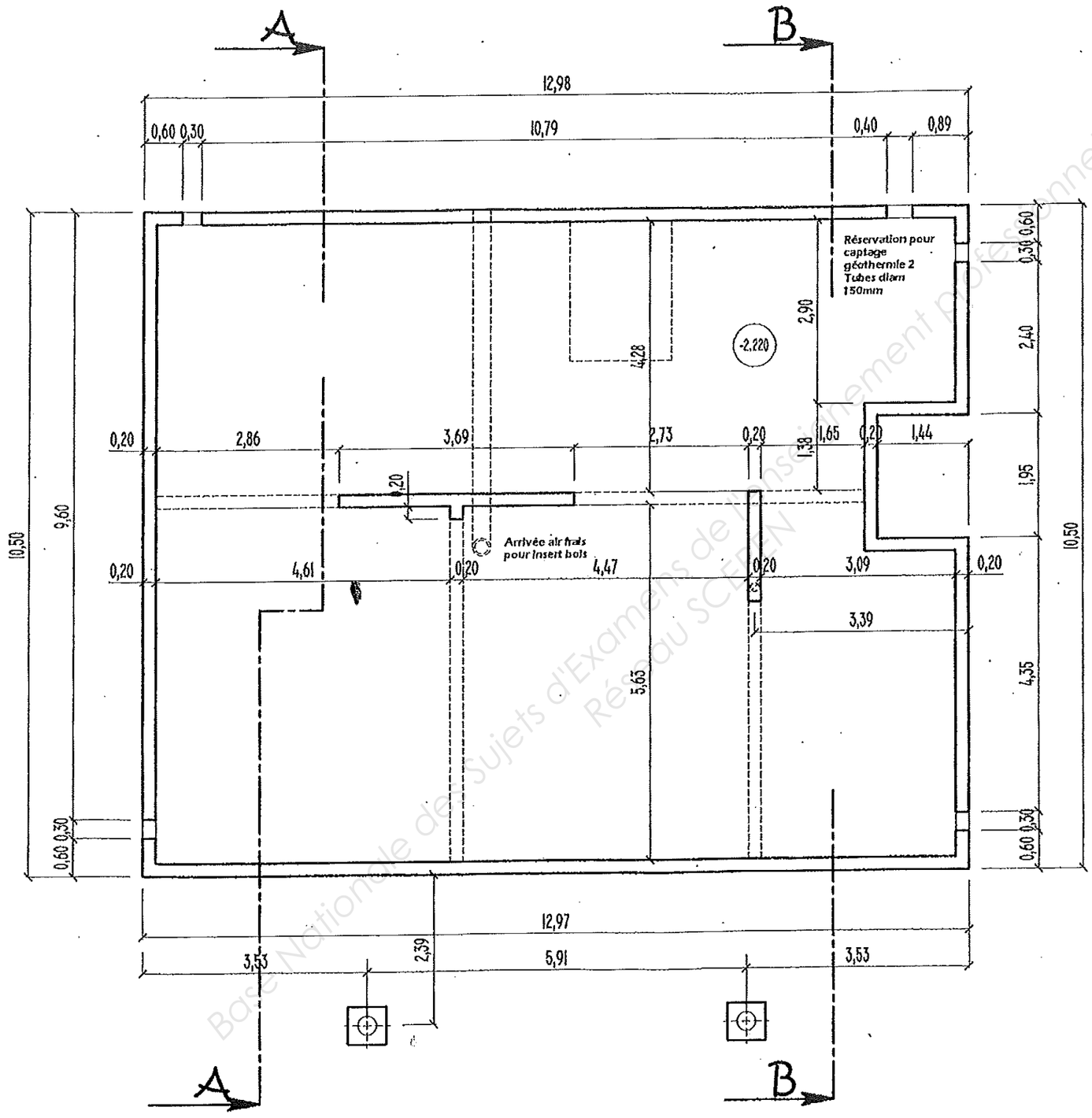

Echelle 1:75

Base Nationale des Sujets d'Examens de l'Enseignement professionnel
Réseau SCEREN

PLAN NIVEAU 0

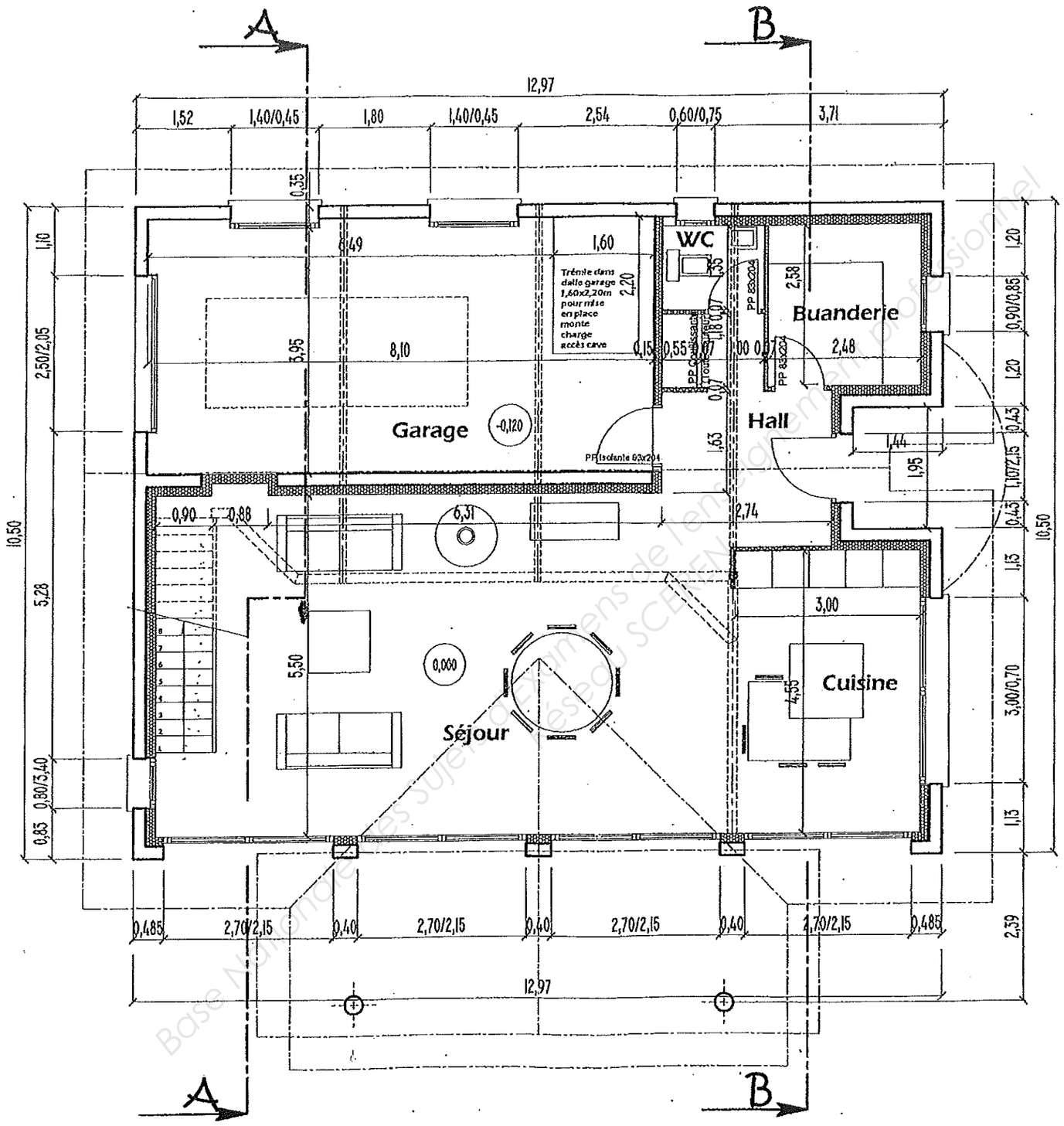

Echelle 1:75

Base Nationale des Sujets d'Examens Professionnels

Brevet Professionnel "**SERRURERIE - METALLERIE**"	**Session 2013**
Epreuve E.1 : Etude, préparation, suivi d'un ouvrage (U.10)	
DOCUMENT TECHNIQUE	DT 4 / 16

PLAN NIVEAU 1

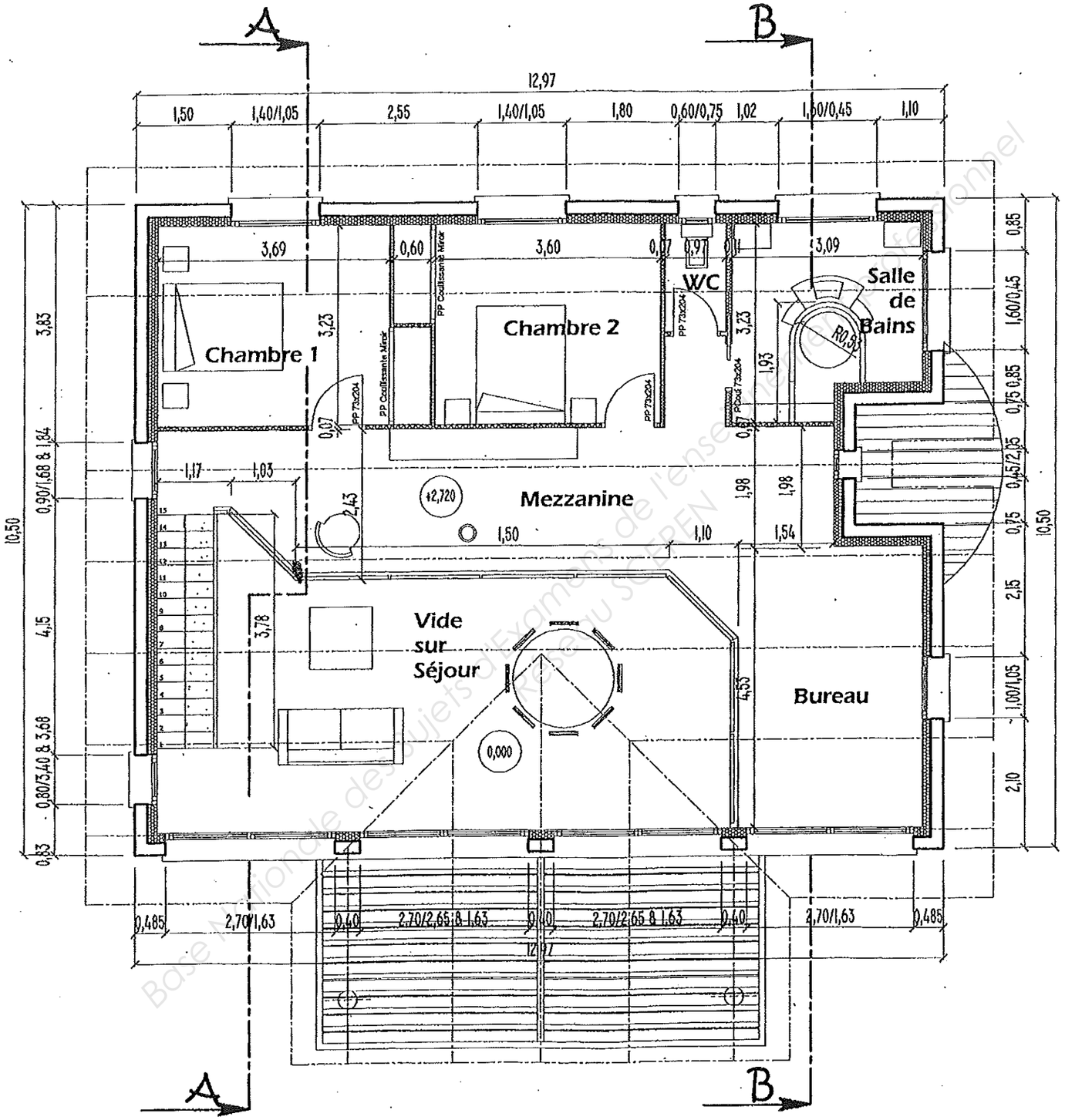

Echelle 1:75

Base Nationale des sujets d'Examens de l'enseignement professionnel
Bureau SEREN

FACADE B

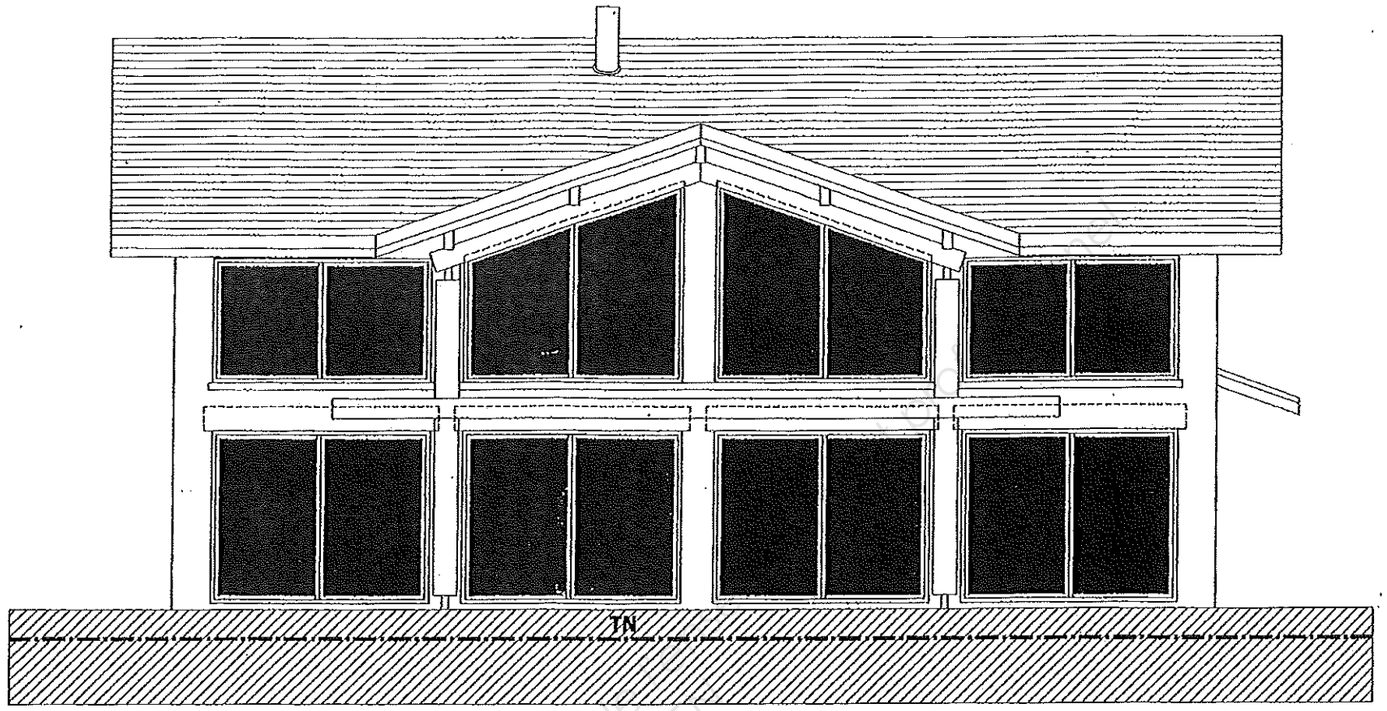

FACADE A

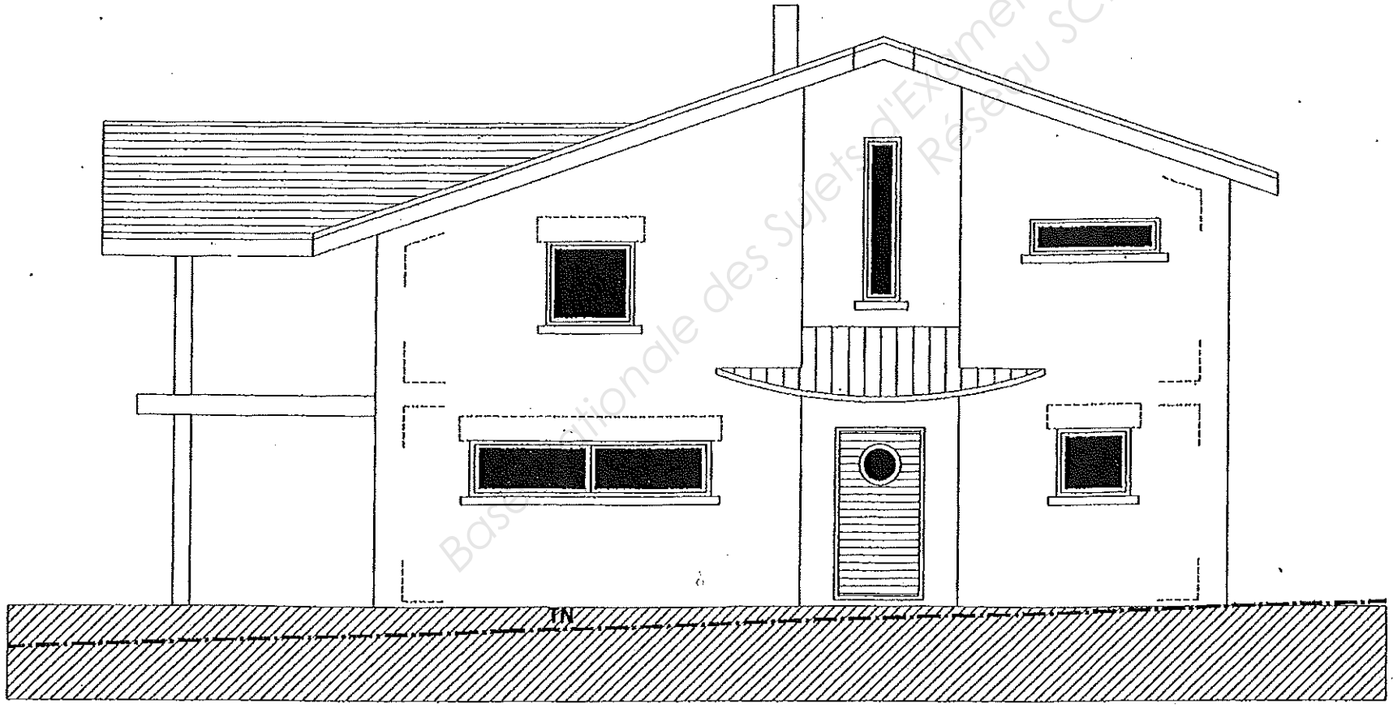

Base Nationale des Sujets d'Examens de l'Enseignement Professionnel
Réseau SCEREN

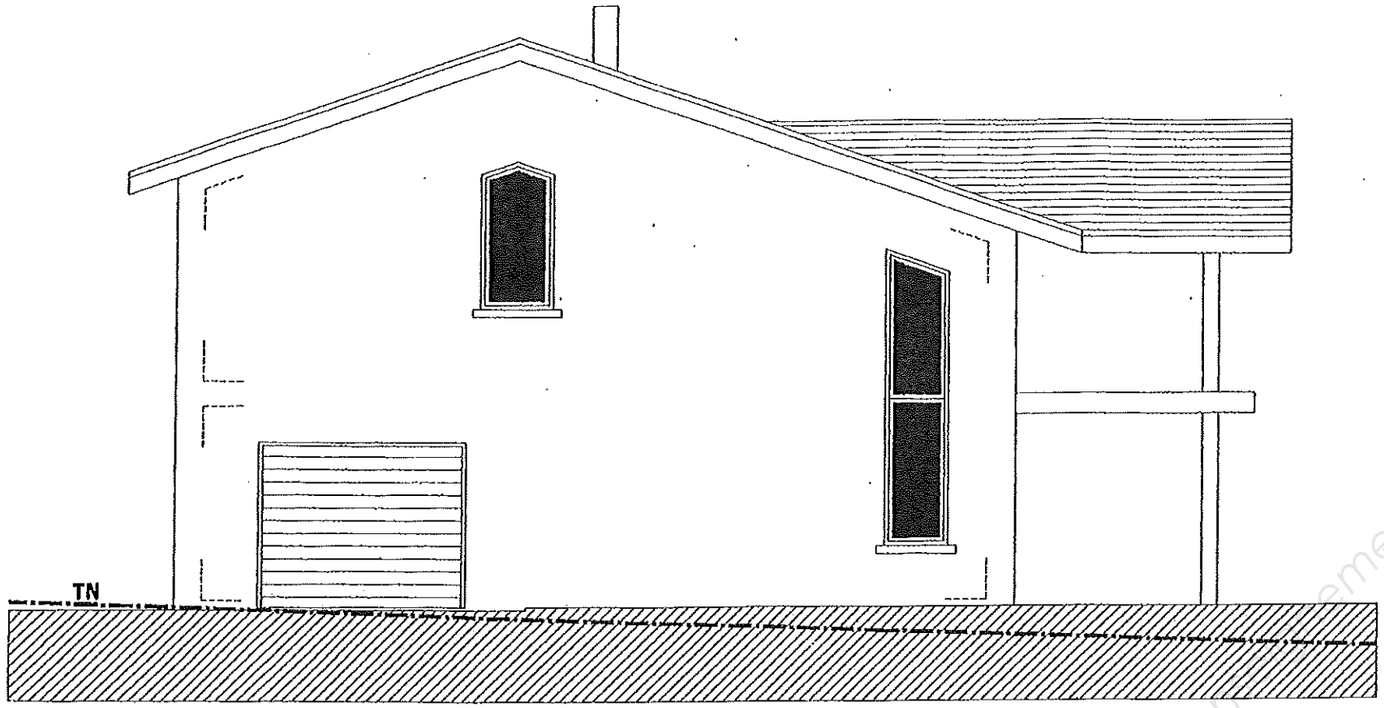

FACADE C

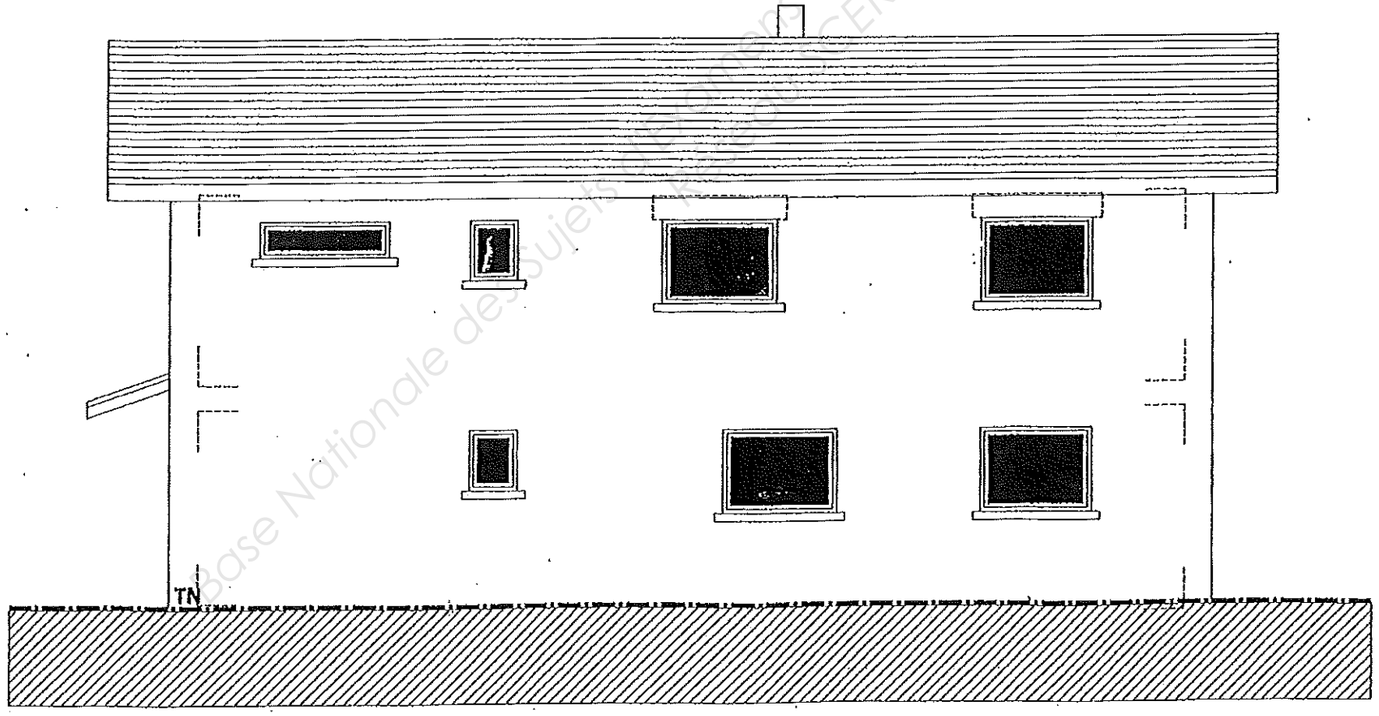

FACADE D

Base Nationale des sujets d'examens de l'enseignement professionnel
CEREN

Echelle 1:75

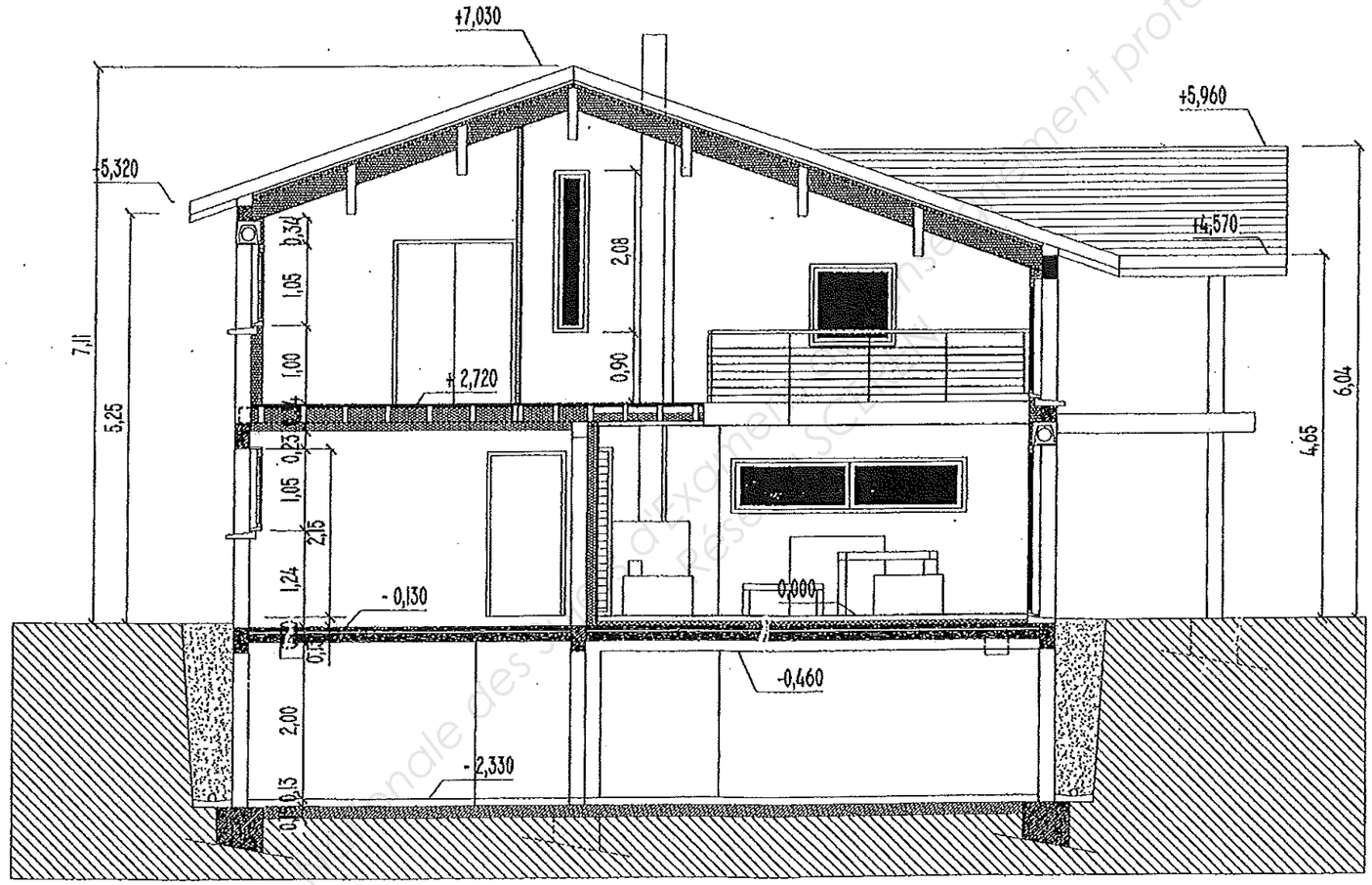

COUPE AA

Base nationale des sujets d'examens de l'enseignement professionnel
Réseau Scérén

NOMENCLATURE ESCALIER RAMPE

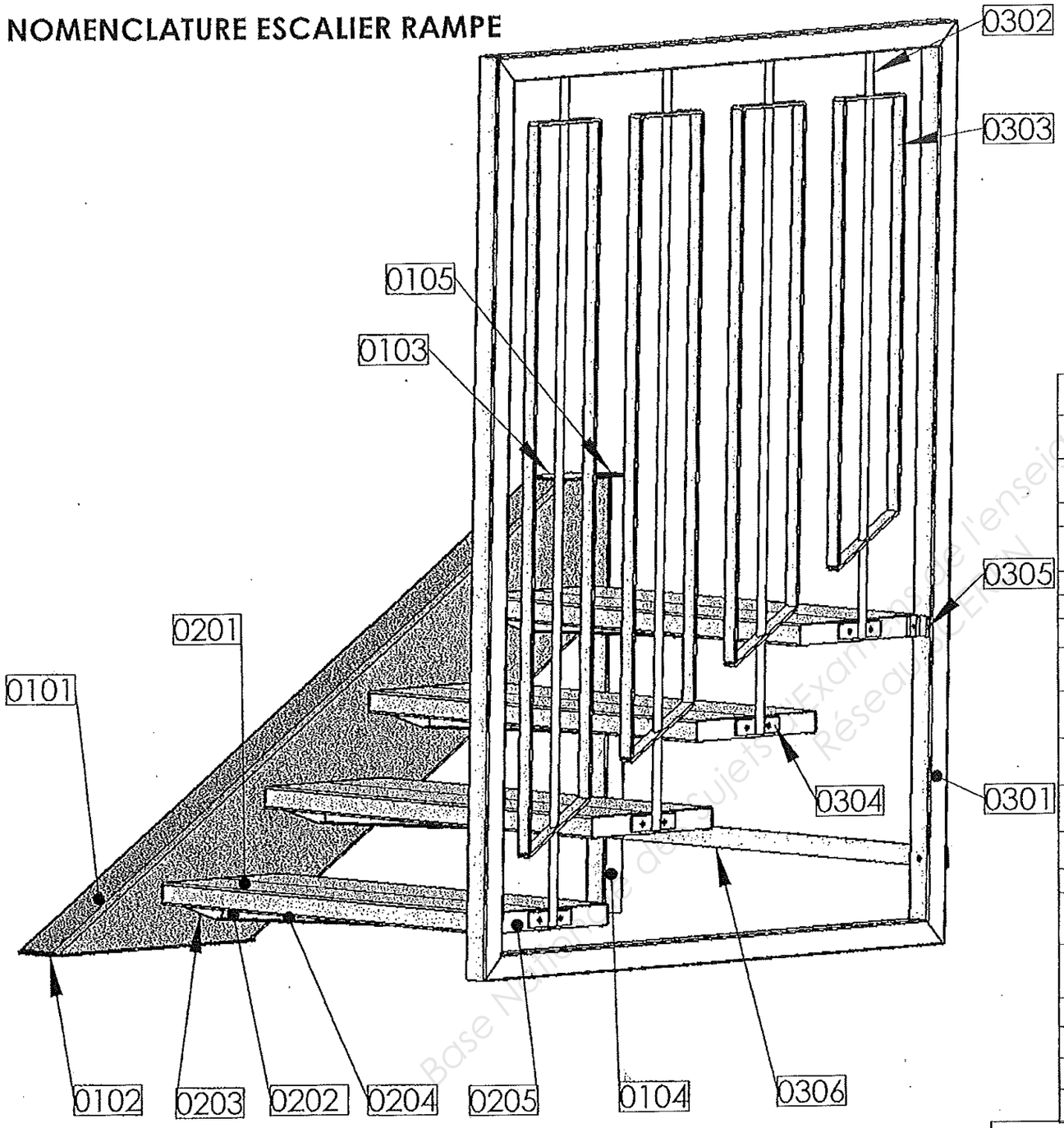

Repère	Nb.	Désignation	Section	Observations
	4	BOULONS	HM 10 70	
	30	RONDELLES PLATES	Ø10	
	26	BOULONS	HM 10 20	
0306	1	BARRE DE RENFORT	Fer plat 40x8	
0305	2	ATTACHE OSSATURE MARCHE	Cornière 30X30X5	
0304	4	PLATINE BARREAU	fer plat 30x6	
0303	4	REMPLISSAGE	fer plat 30x6	
0302	4	BARREAU	rond Ø16	étiré
0301	1	OSSATURE / CADRE	tube carré de 50X50X3	
0205	4	PLATINE MARCHE RAMPE	tôle ép.4 S235	
0204	4	SEMELLE RENFORT MARCHE	Fer plat 30x6	
0203	4	PLATINE MARCHE LIMON	tôle ép.4 S235	
0202	4	RENFORT	tôle ép.4 S235	
0201	4	MARCHE	tôle ép.2 S235	
0105	1	BOUCHON PIED DE MONTAGE	Tôle ép.3 S235	
0104	1	PIED DE MONTAGE	tube carré de50X50X3	
0103	1	PLATINE HAUTE	tôle ép.4 S235	
0102	1	PLATINE BASSE	tôle ép.4 S235	
0101	1	LIMON	tôle ép.3 S235	

Brevet Professionnel "SERRURIER METALLIER" Session 2013
Epreuve E1 : ETUDE, PREPARATION, SUIVI D'UN OUVRAGE (U10) DOCUMENT TECHNIQUE DT 09/16

Base Nationale des Sujets d'Examens de l'enseignement professionnel
Réseau CERTA

ENSEMBLE ESCALIER RAMPE -ECH. 1 : 20

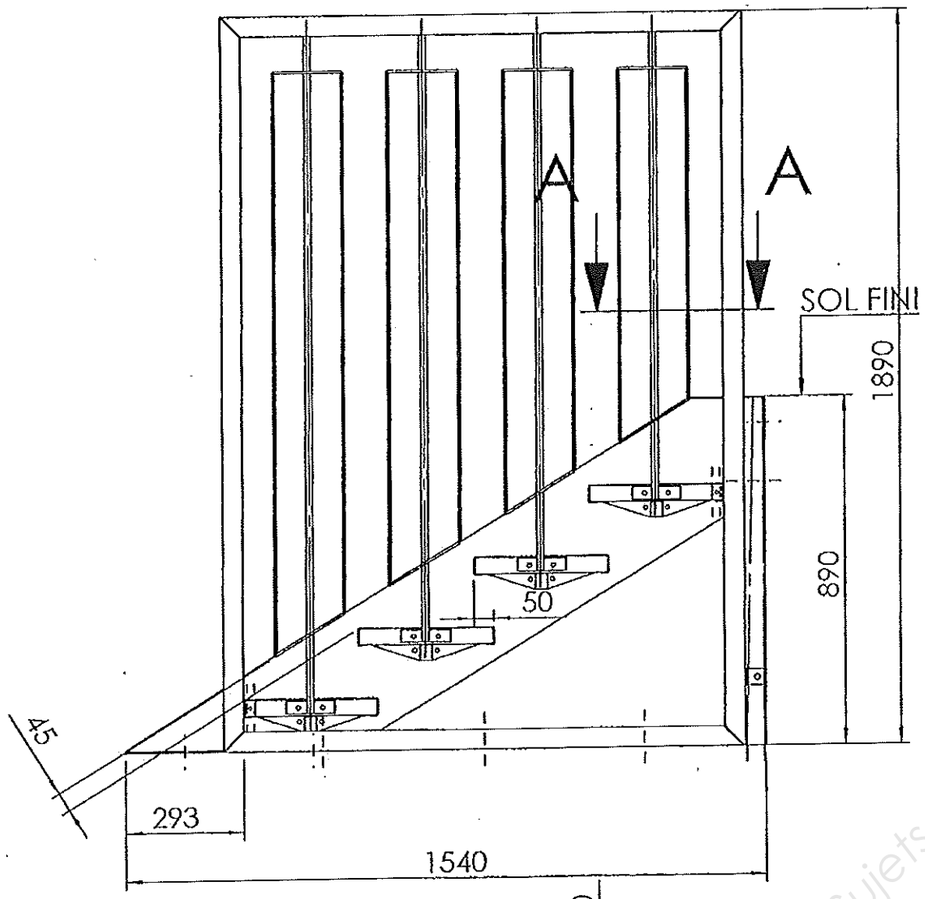

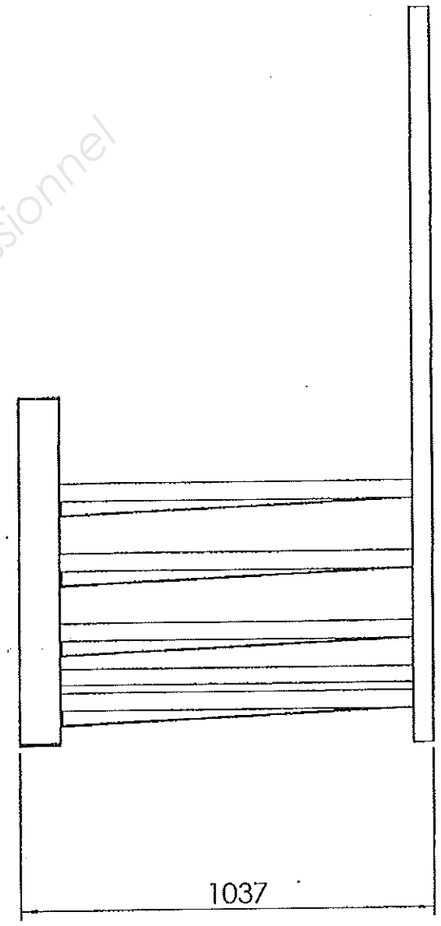

DÉTAIL B
ECHELLE 1 : 5

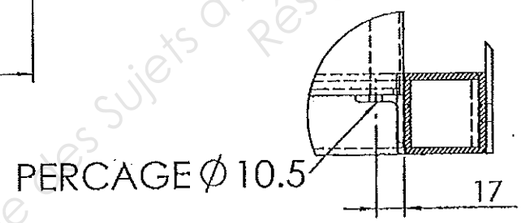

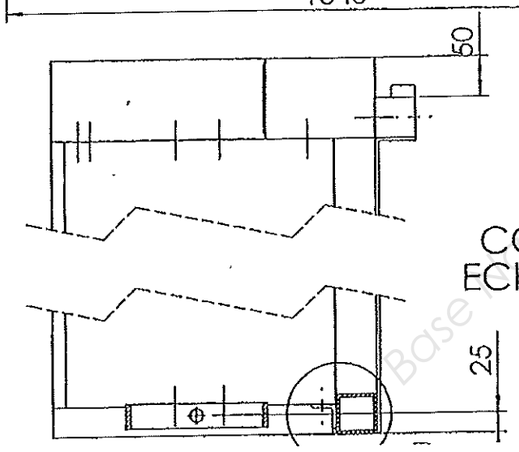

COUPE A-A
ECHELLE 1 : 10

RAPPEL : UN PLATEAU EN BOIS DE 43 mm VIENDRA HABILLER LES MARCHES.

Base Nationale des Sujets d'Examens de l'enseignement professionnel
Réseau SCEREN

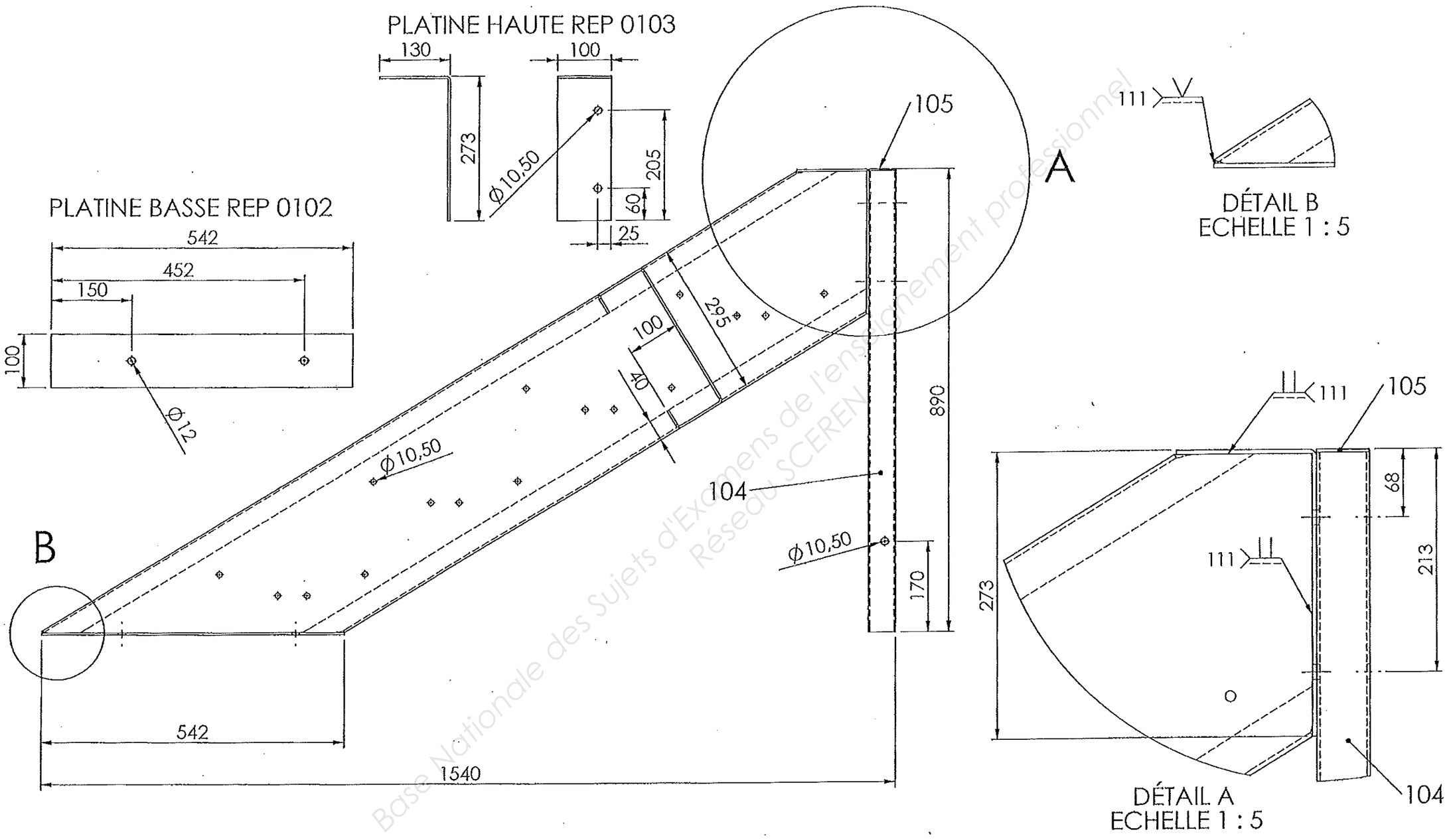

ENSEMBLE LIMON PLATINES PIED

Base Nationale des Sujets d'Examens de l'enseignement professionnel
Réseau SCEREN

Brevet Professionnel "SERRURIER METALLIER" Session 2013

Epreuve E1 : ETUDE, PREPARATION, SUIVI D'UN OUVRAGE (U10)

DOCUMENT TECHNIQUE

DT 11/16

ENSEMBLE MARCHE

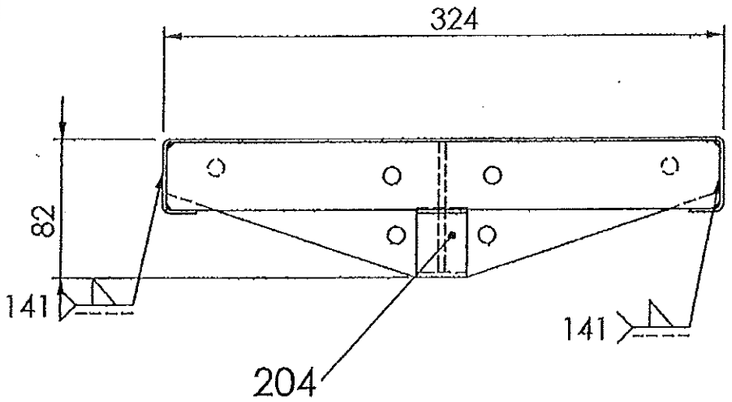

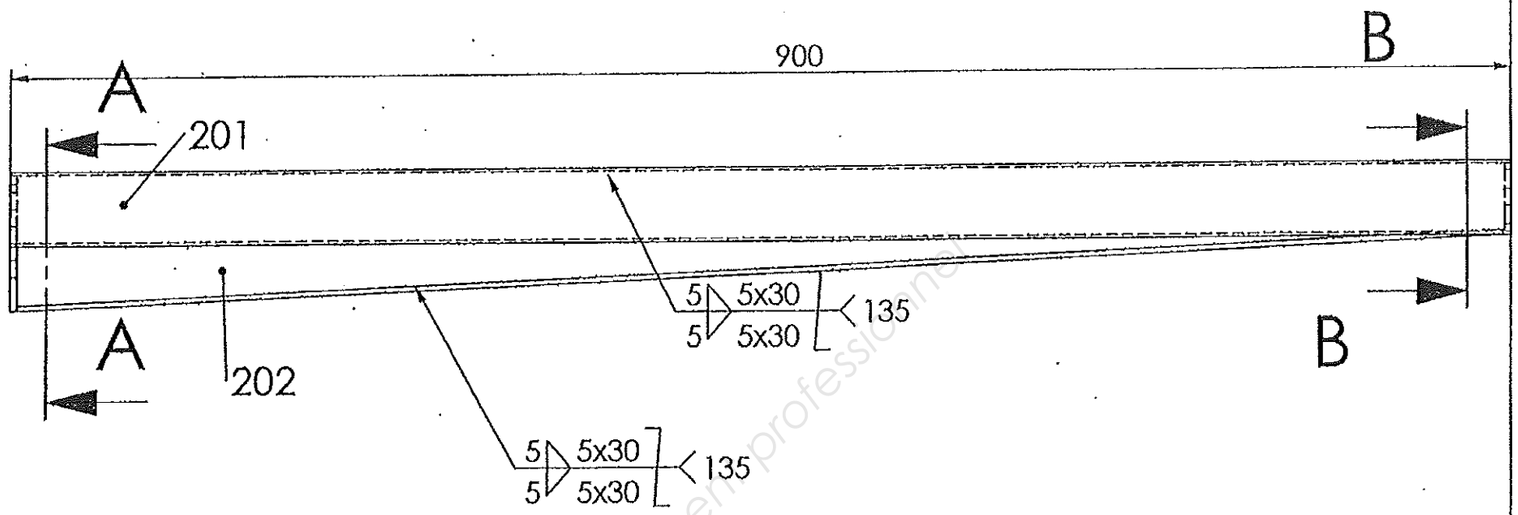

PLATINE MARCHE LIMON REP 203

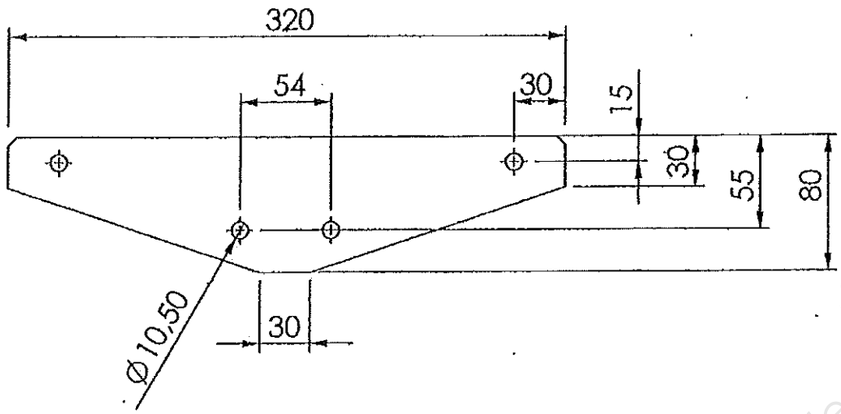

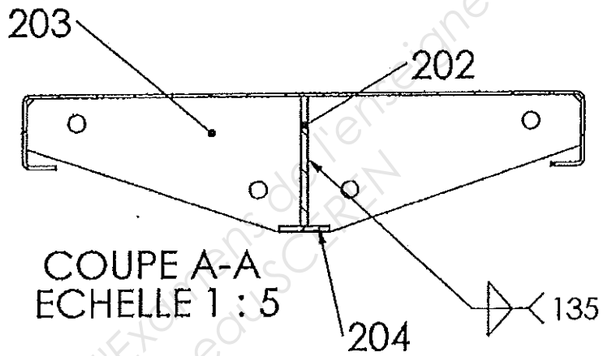

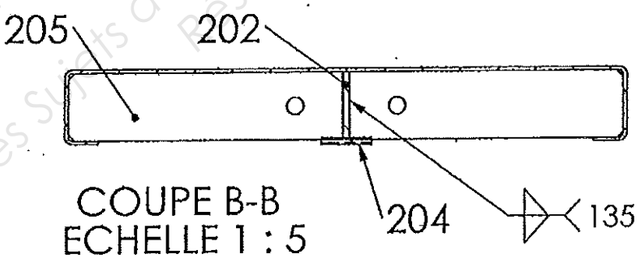

COUPE A-A
ECHELLE 1 : 5

COUPE B-B
ECHELLE 1 : 5

MARCHE REP201

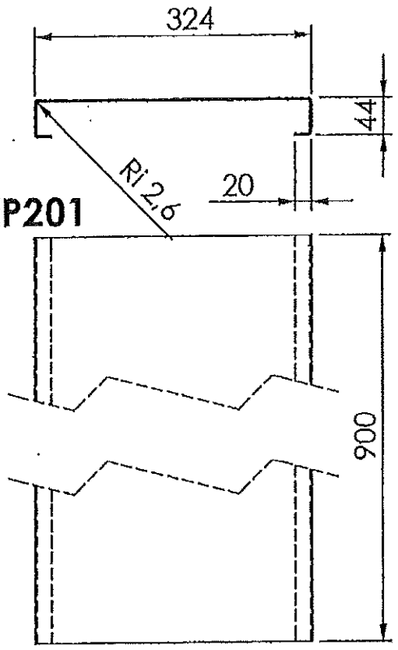

PLATINE MARCHE RAMPE REP 205

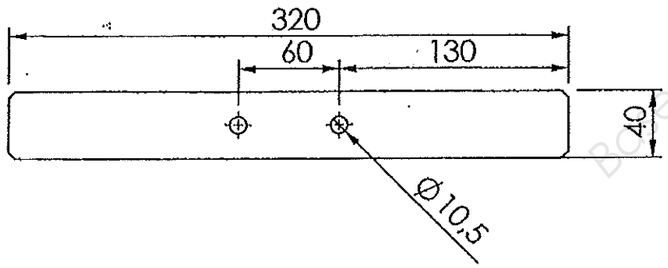

NOTA : les soudures restent brutes . Seules les soudures d'angles des motifs en plat de 30x6 seront affleurées.

Brevet Professionnel "SERRURIER METALLIER" Session 2013
Epreuve E1 : ETUDE, PREPARATION, SUIVI D'UN OUVRAGE (U10) DOCUMENT TECHNIQUE DT 12/16

Banque Nationale des Sujets d'Examens Professionnels
Réseau CERIJ

OSSATURE RAMPE ECH. 1: 20

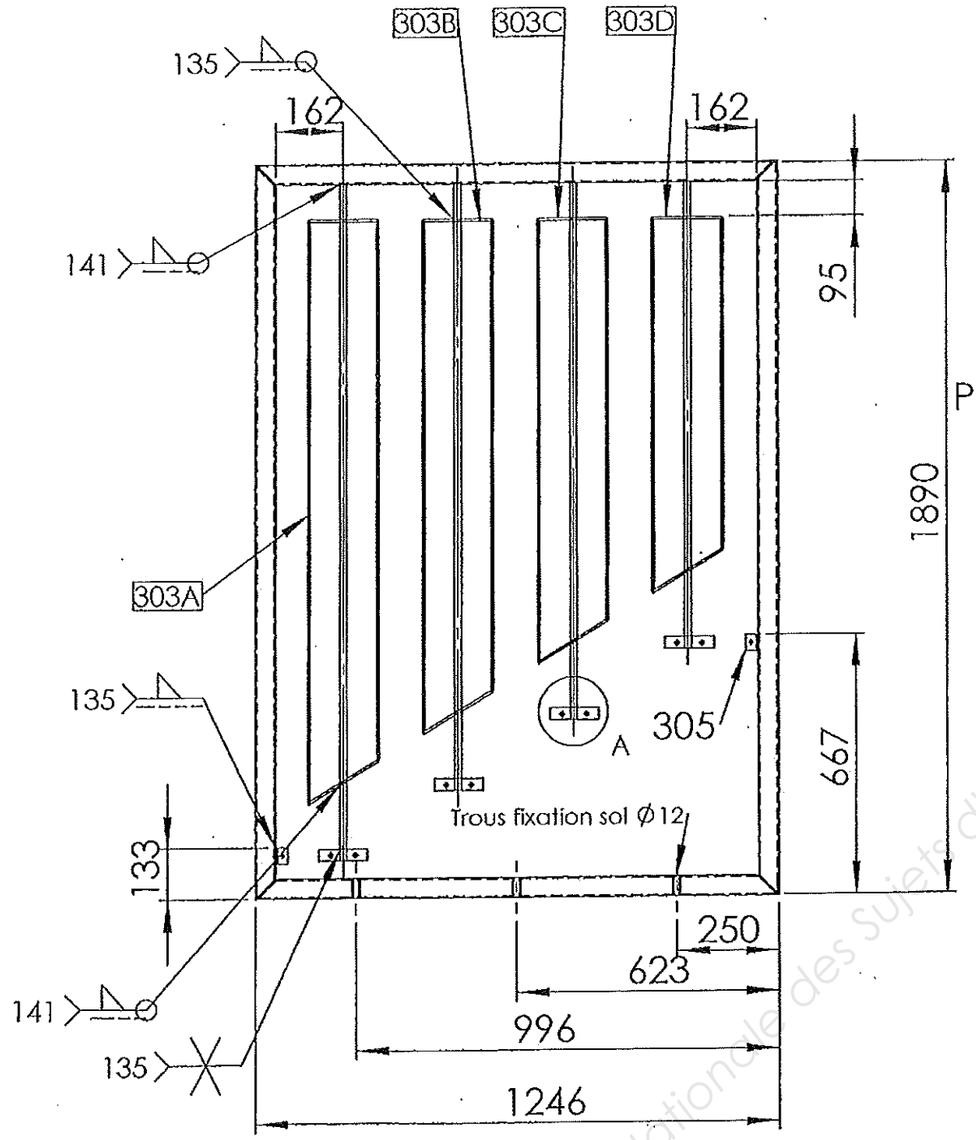

REMPLISSAGE 303A ECH. 1:10

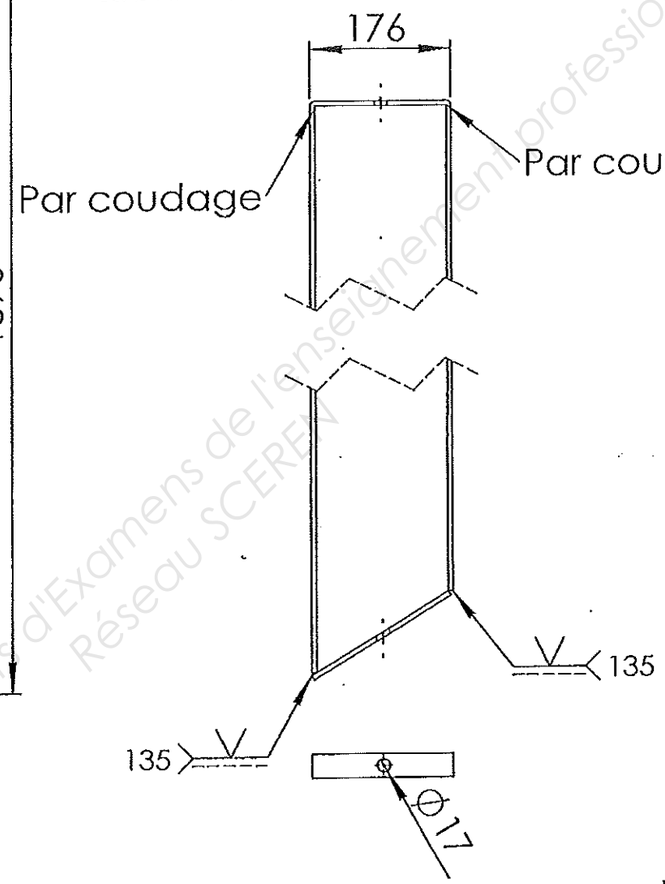

PLATINE BARREAU ECH. 1:5

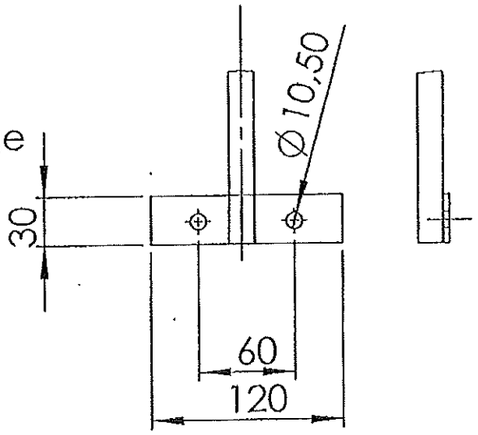

DÉTAIL A
ECHELLE 1 : 5

NOTA : les soudures des motifs seront meulées.

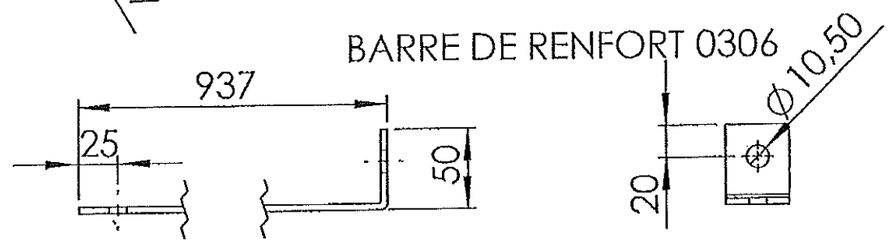

BARRE DE RENFORT 0306

Brevet Professionnel "SERRURIER METALLIER" Session 2013

Epreuve E1 : ETUDE, PREPARATION, SUIVI D'UN OUVRAGE (U10) DOCUMENT TECHNIQUE DT 13/16

Base Nationale des Sujets d'Examens de l'enseignement professionnel
Réseau SCEREN

4.5. Cabine de soudage

La cabine de soudage est un dispositif de captage qui contient à la fois les pièces à souder et l'opérateur.

La *figure 10* montre une cabine ouverte sur une face.

Quatre conditions doivent être remplies par une cabine de soudage.

a) Le soudeur ne doit jamais se trouver entre le point d'émission et la face aspirante (utiliser au besoin un mannequin ou un positionneur de pièces) ; la position de profil par rapport au plan aspirant est recommandée.

b) L'écoulement de l'air doit être le plus uniforme possible dans la face ouverte ; dans ce but, il sera utilisé un dispositif de répartition, par exemple des fentes comme dans le cas de la *figure 8*.

c) Le débit d'aspiration à mettre en jeu doit être calculé par la formule :

$$Q = A.V_f \qquad (3)$$

Q (m^3/s) : débit d'aspiration,
A (m^2) : aire de la face ouverte,
V_f (m/s) : vitesse d'air moyenne dans la face ouverte.

La vitesse V_f sera choisie égale à 0,5 m/s [15].

d) L'air extrait doit être compensé par un apport d'air neuf (cf. § 7.).

Les cabines de soudage conviennent pour des pièces petites et moyennes. Elles peuvent constituer une solution acceptable quand d'autres dispositifs (torches aspirantes, gabarits aspirants, tables aspirantes) ne sont pas utilisables ou sont inefficaces et pour les postes combinant des opérations de meulage.

Exemple de calcul

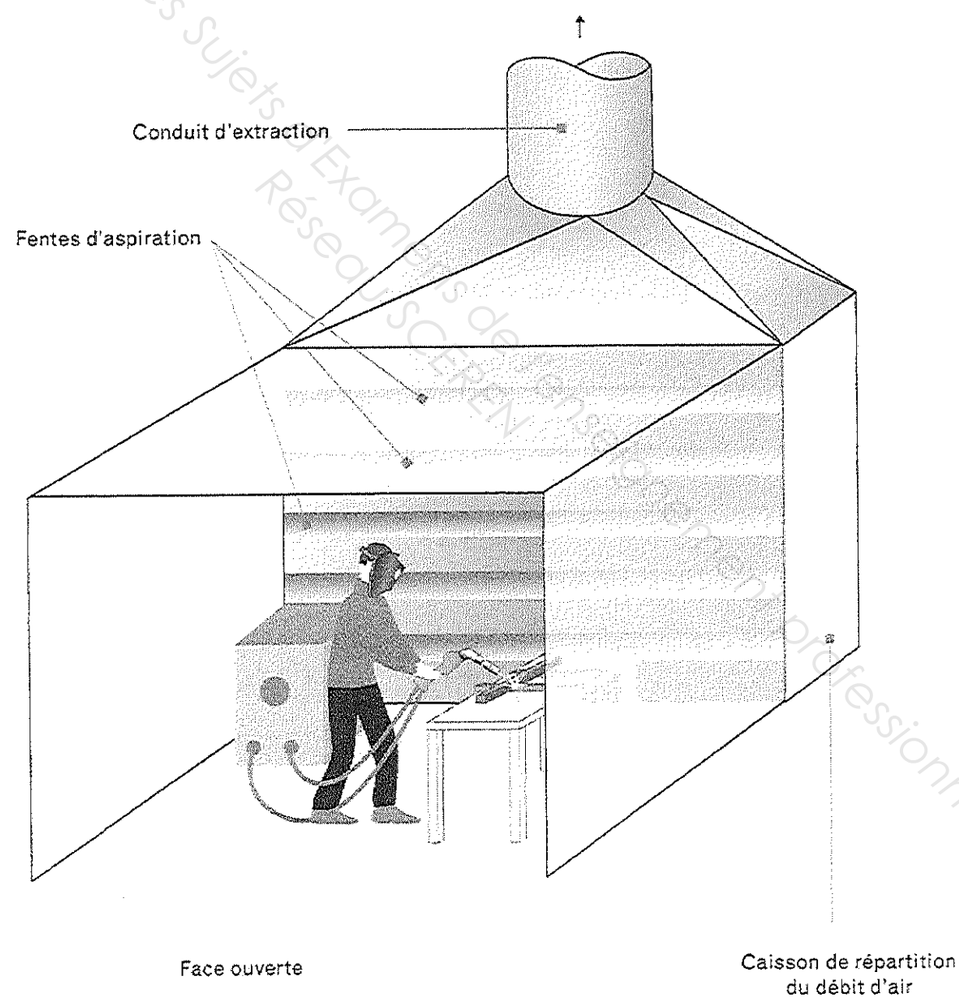

Fig. 10. Exemple de cabine de soudage.

Considérons une cabine ouverte du type de celle de la *figure 10*. Les dimensions de la face ouverte sont :

hauteur h = 2 m,
largeur l = 3 m.

L'aire de la face ouverte est :

$$A = h.l = 6\ m^2$$

En appliquant la formule (3) qui donne l'ordre de grandeur du débit d'air à aspirer :

$$Q = A.V_f = 6 \,.\, 0{,}5 = 3\ m^3/s$$
$$= 10\,800\ m^3/h$$

©Valérie Cousse pour INRS

Base Nationale des Sujets d'Examens de l'enseignement professionnel
Réseau SCEREN

EVALUATION DES RISQUES

METHODE POUR COMPLETER LE TABLEAU D'EVALUATION DES RISQUES

IDENTIFIER

Identifier la ou les situation(s) dangereuse(s) liée(s) à l'unité de travail.

DETERMINER

Déterminer les dommages éventuels.

ESTIMER

Estimer la ou les situation(s) dangereuse(s).

- Gravité des dommages potentiels

1	Faible	Accident ou maladie sans arrêt de travail.
2	Moyenne	Accident ou maladie avec arrêt de travail.
3	Grave	Accident ou maladie avec incapacité permanente partielle.
4	Très grave	Accident ou maladie mortel(le)

- La fréquence d'exposition des salariés aux dangers

1	Faible	Exposition de l'ordre de une fois par an.
2	Moyenne	Exposition de l'ordre de une fois par mois.
3	fréquente	Exposition de l'ordre de une fois par semaine.
4	Très fréquente	Exposition quotidienne ou permanente.

HIERARCHISER

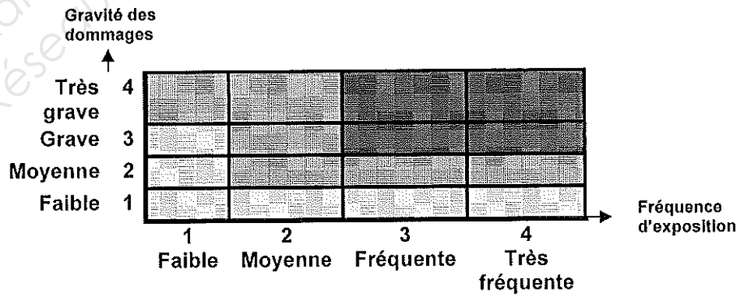

Hiérarchiser les risques pour déterminer les priorités du plan d'actions.

Base Nationale des Sujets d'Examens de l'enseignement professionnel
Réseau SCEREN

Exemple Grille d'évaluation des risques

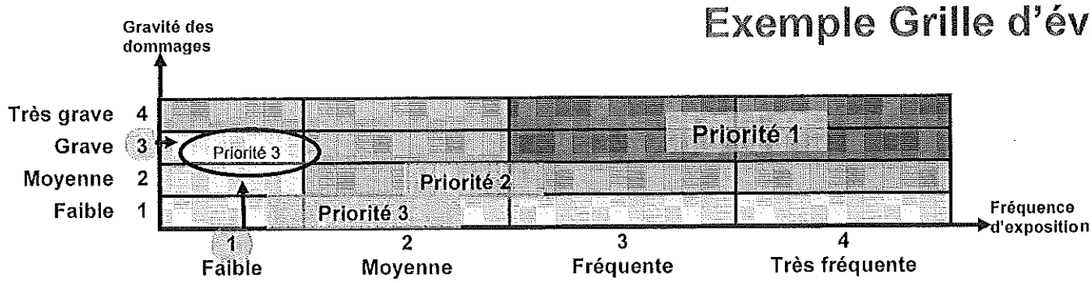

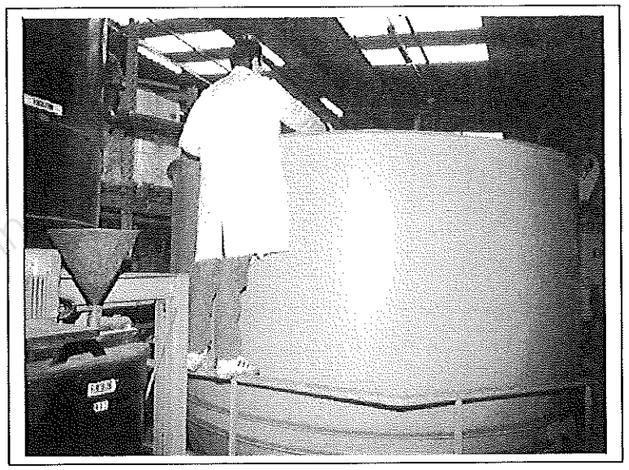

Situations dangereuses	Dommages éventuels	Risques		Niveau	Mesures de prévention	
		gravité	Fréquence	priorité	existantes	à proposer
Equilibre instable à une hauteur de 1.50 m lors d'un contrôle de sonde (opération effectuée une fois par an).	Traumatisme du à une chute de dénivellation.	3	1	3	Aucune	Achat d'une plate-forme mobile équipée d'un garde corps

EXEMPLE

Base Nationale des Sujets d'Examens de l'enseignement professionnel
Réseau SCEREN