**QUESTION 44**

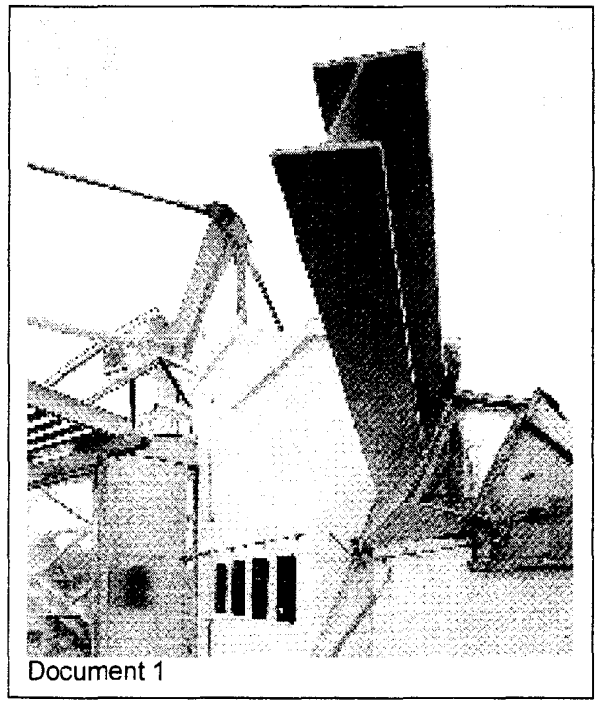

Document 1

Parmi ces documents d'architecture, on vous demande quels sont les **deux** qui vous semblent le mieux correspondre aux styles définis dans le folio 15 / 17.

Réponse sur le folio 17/17

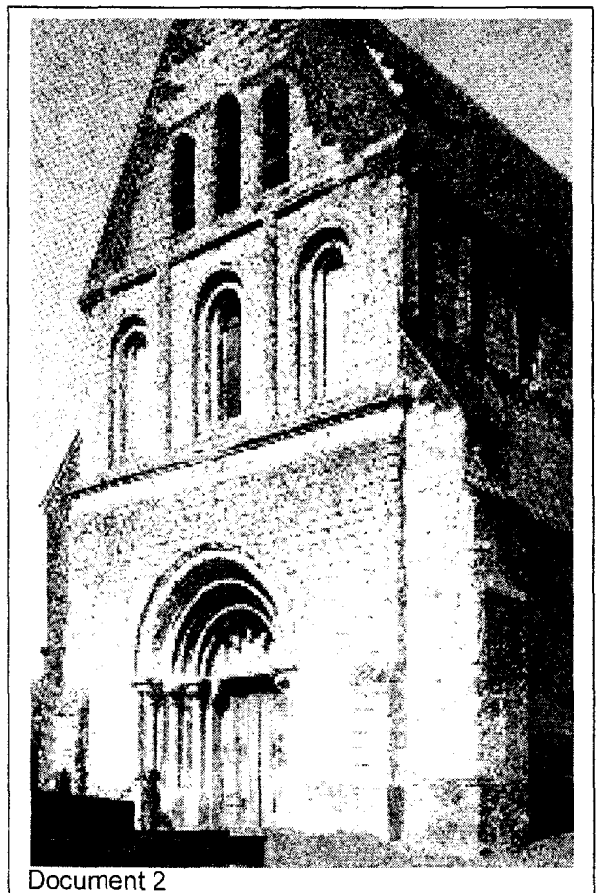
Document 2

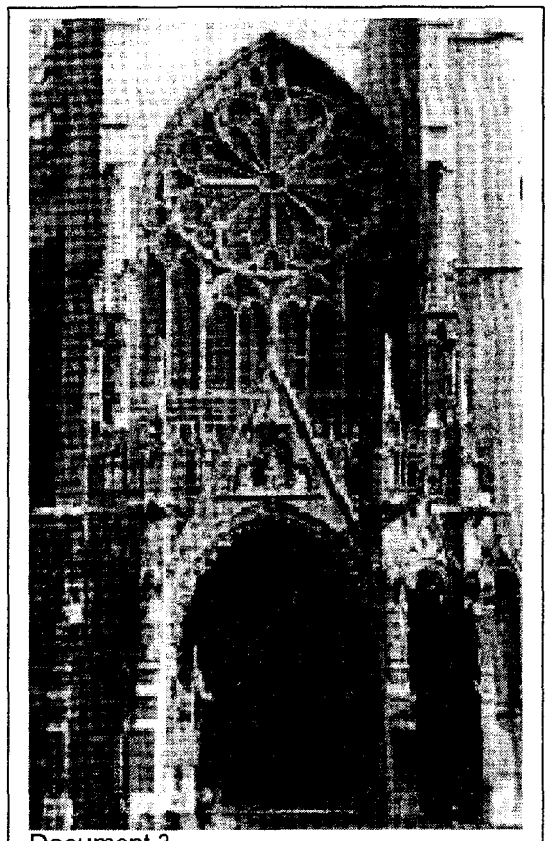
Document 3

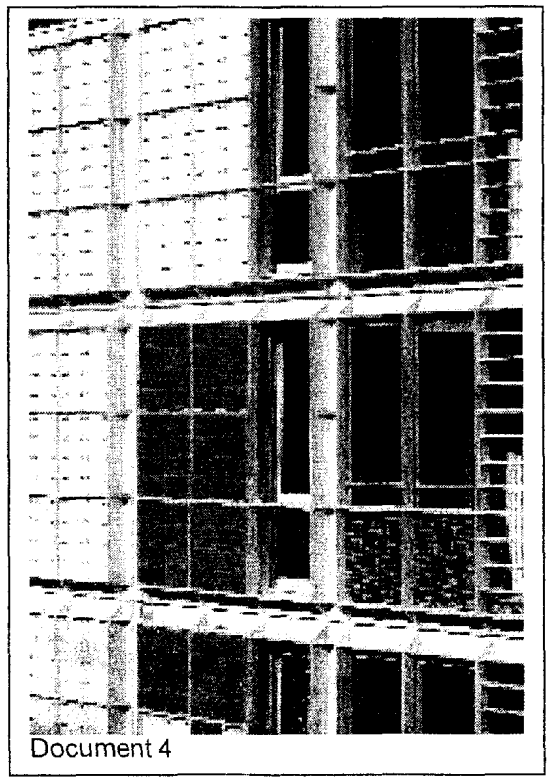
Document 4

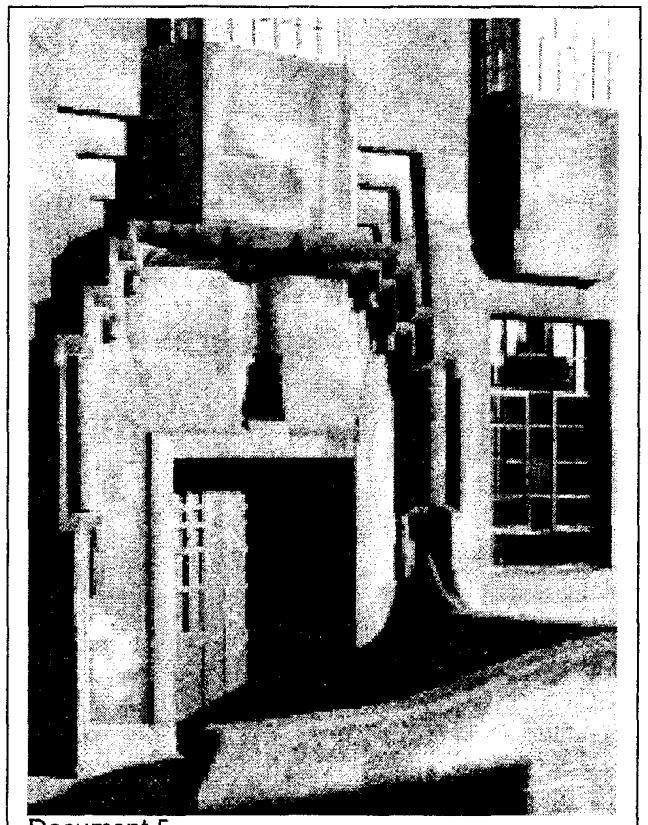
Document 5

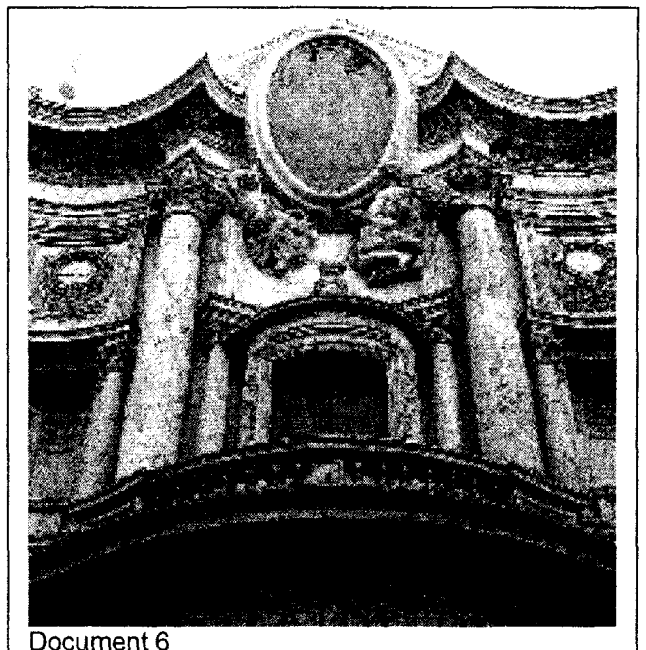
Document 6

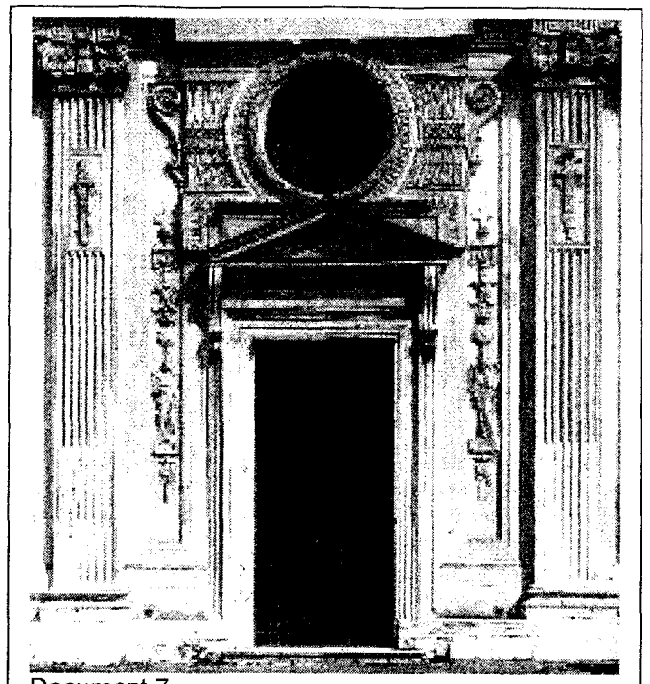
Document 7

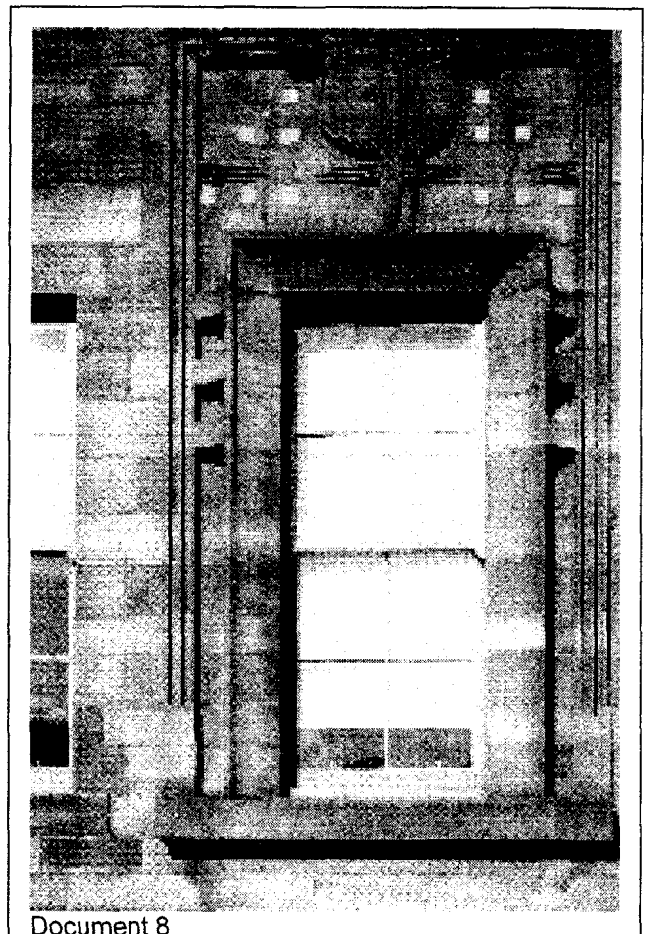
Document 8

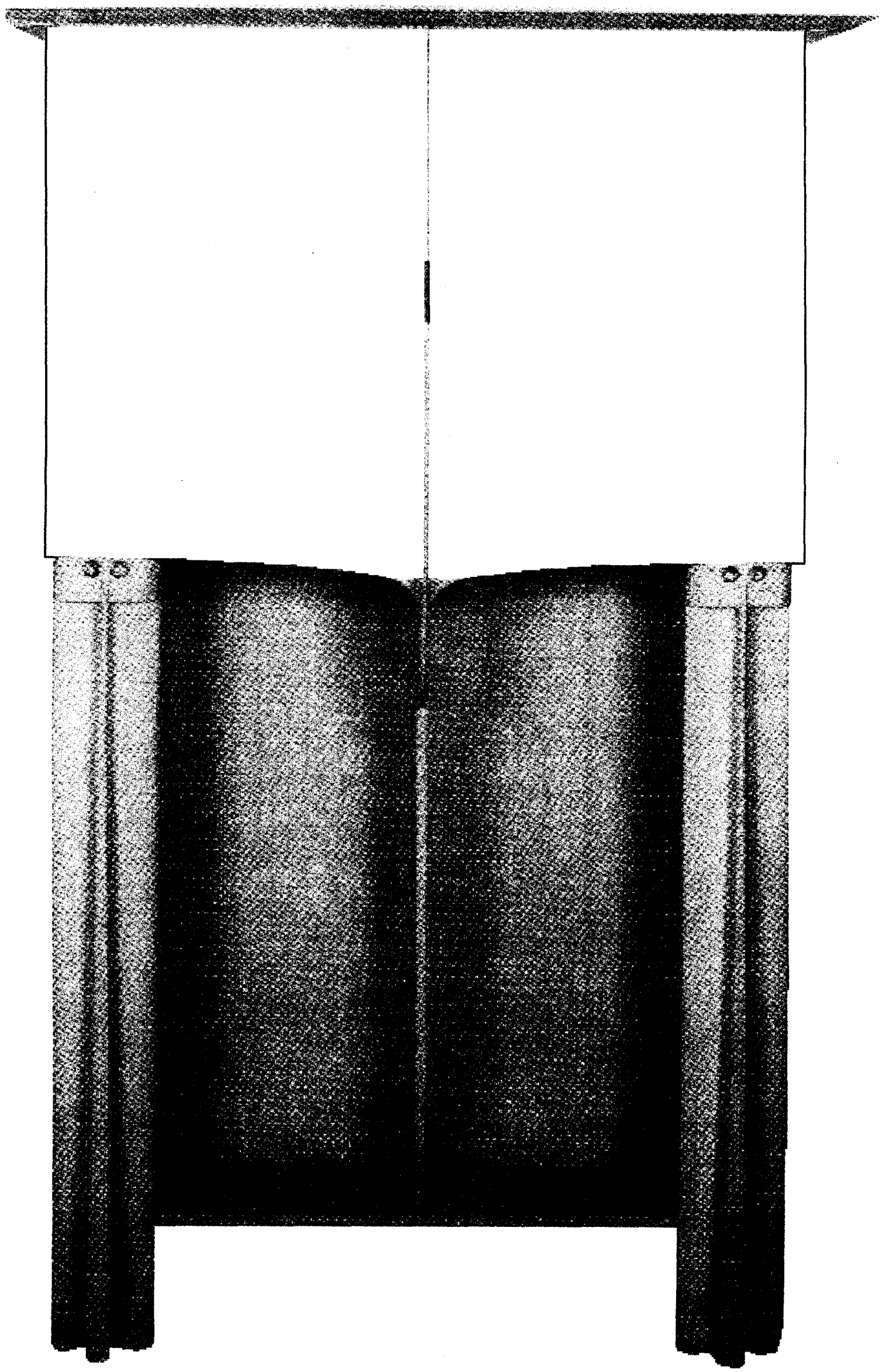

Dans le cadre d'une étude sur le mouvement ***Art and Crafts***, on vous présente ici un meuble de Charles Rennie Mackintosh.

**QUESTION 45** On vous demande de réaliser le décor des portes, **en partie vitrées** de ce meuble.
Pour cela, **vous vous inspirerez** des décors proposés sur le folio 15 / 17 et vous respecterez la **symétrie** de l'ensemble.

Exécution au crayon HB. Les parties vitrées seront colorées au crayon de couleur bleu.

**Feuilles à rendre à l'issue de l'épreuve: Folios 15/17 et 17/17.**

**Réponse à la question 44 du folio 16/17:**
Document n°
et document n°