SUJET : LE BILLET DE BANQUE

L'institut monétaire européen vient d'éditer les maquettes des futurs billets de la monnaie commune : ce sont les billets de 5,10,20,50,100,200 et 500 Euros, à mettre en circulation au plus tard le 1er janvier 2002.
Chacun de ces billets illustre l'un des styles dominants ayant jalonné sept siècles d'une histoire culturelle commune à différents pays européens.
Ainsi le recto montre le dessin d'une **architecture**, le verso celui d'un **pont**, tous deux d'une même période stylistique.

Le billet de 20 euros témoigne de l'époque gothique (13ème-15ème siècle) :
A l'architecture en **ogive** des cathédrales au recto,
répondent les arches en **ogive** d'un pont au verso.

Le billet de 200 Euros illustre le 19ème siècle par une architecture en **fer** et un pont **métallique** ;
Recto et verso ont en commun un **dessin en trame** où les **vides** dominent. (voir les documents ci-contre)

QUESTION N°1 :
On vous demande de reconstituer, sur le folio 3/3, **trois billets** en joignant par une fléche leur recto aux versos correspondants.

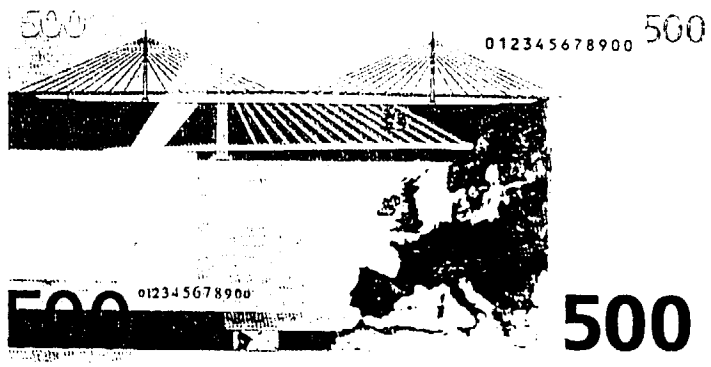

QUESTION N°2 :
Voici le **verso** du billet de 500 euros montrant un pont, d'architecture moderne.
Observez bien ses lignes, leurs directions, leurs espacements, le volume qu'elles forment.
A vous d'en créer le **recto** dans le dessin agrandi du folio 3/3.

Pour ce faire :
Choisissez dans le folio 2/3, **deux** objets de notre cadre de vie contemporain que vous jugerez correspondre par la forme, la structure, le volume et/ou la matière au pont du verso.

Reproduisez-les sur le billet à l'aide du papier calque :
- en superposant des objets de tailles différentes
- en alternant des objets dessinés au trait en silhouette et des objets traduits en volume à l'aide de plusieurs gris différents.

Technique : crayon HB

BAREME :

Question n°1 :	3pts	
Question n°2 :	17pts	Pertinence du choix des objets 2pts
		Composition : superposition et alternance 8pts
		Traduction du volume en valeurs de gris : 4pts
		Qualité de l'exécution 3pts

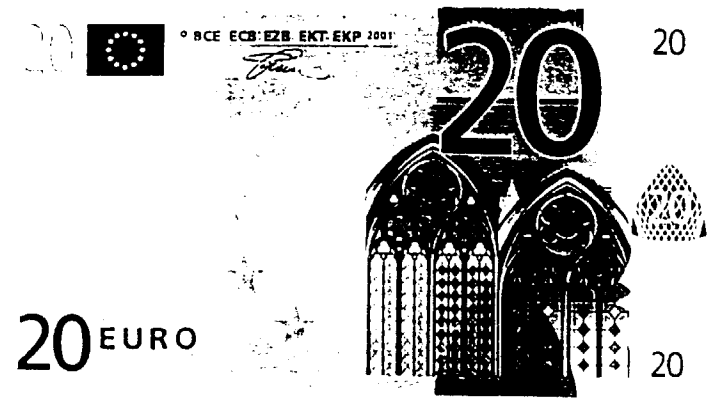

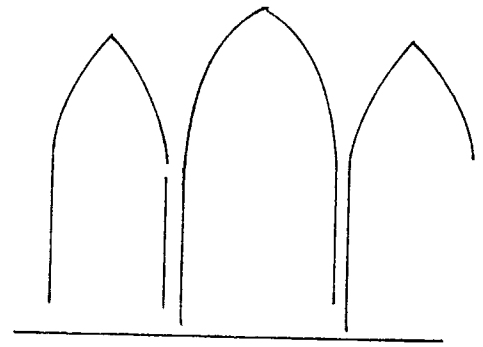

Analogie formelle

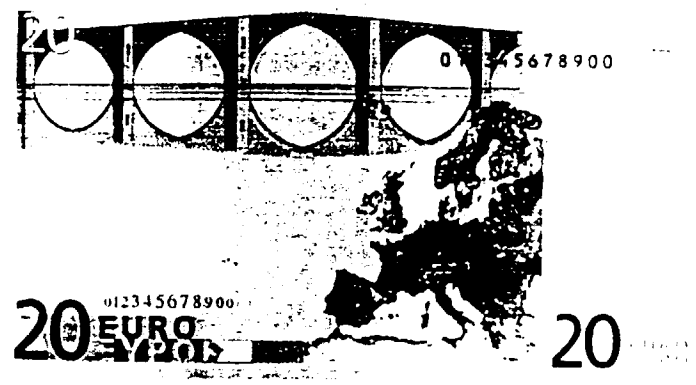

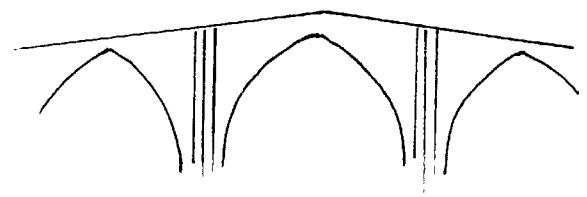

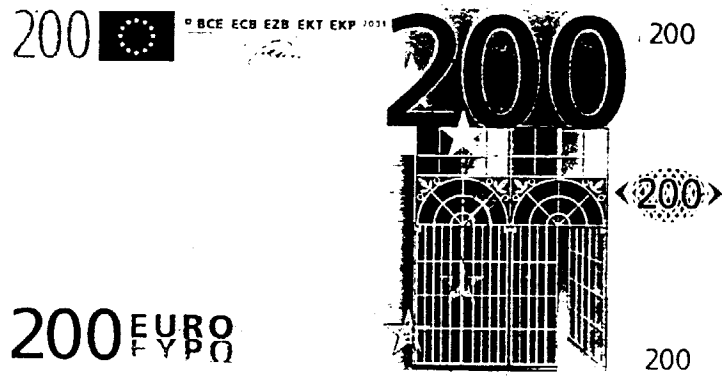

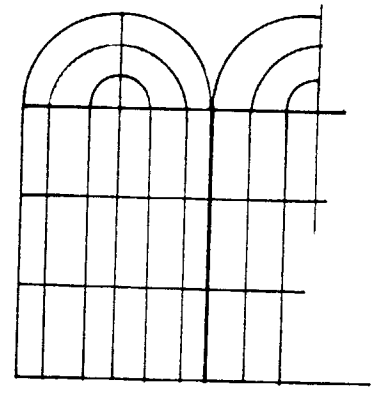

Analogie formelle

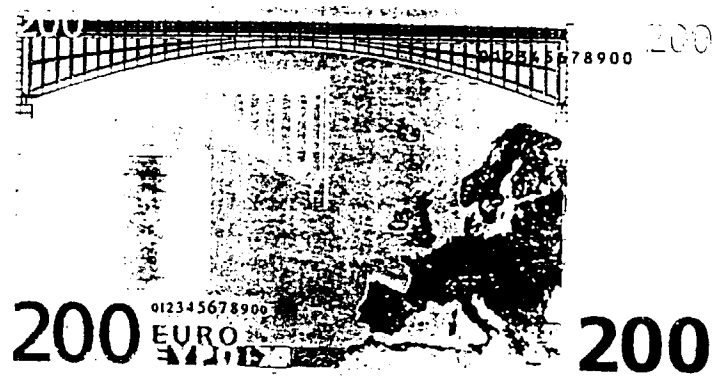

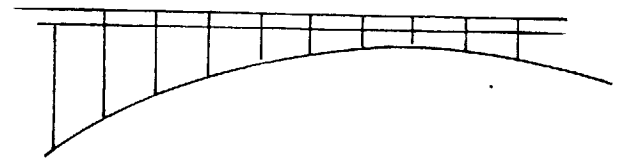

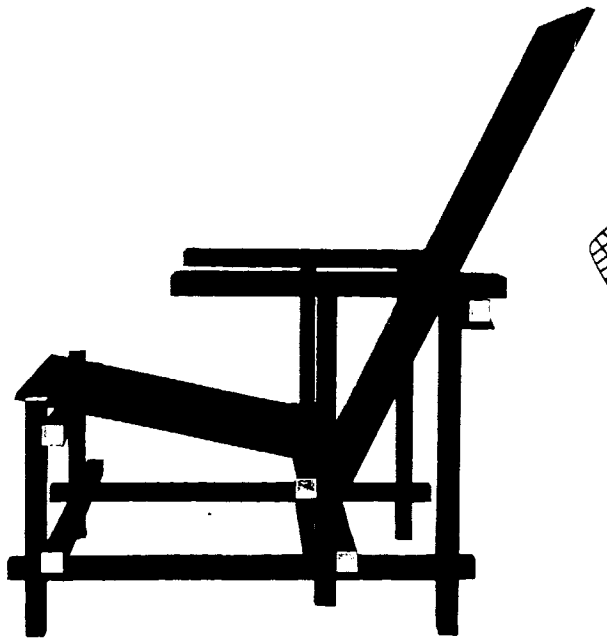

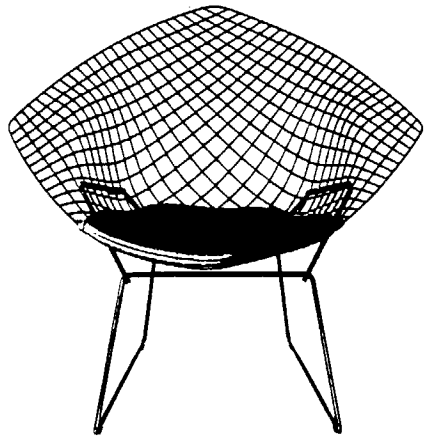

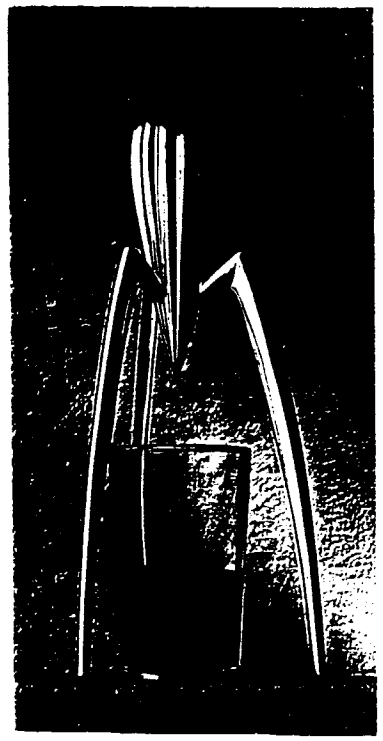

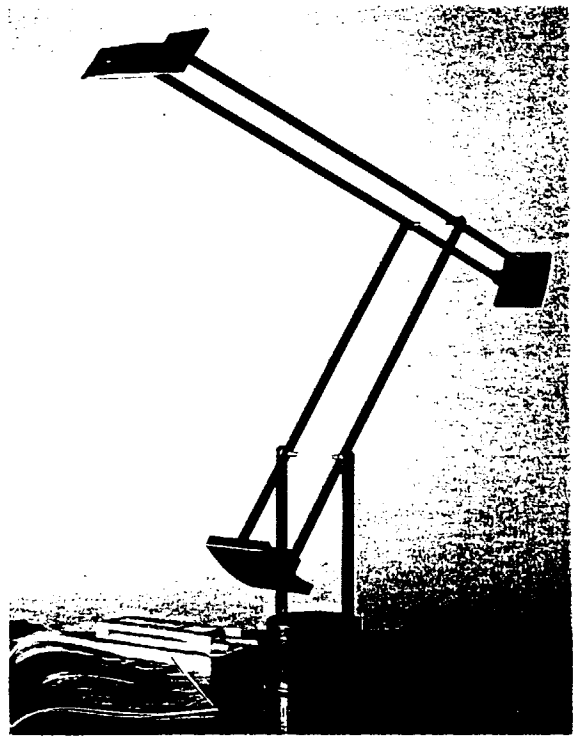

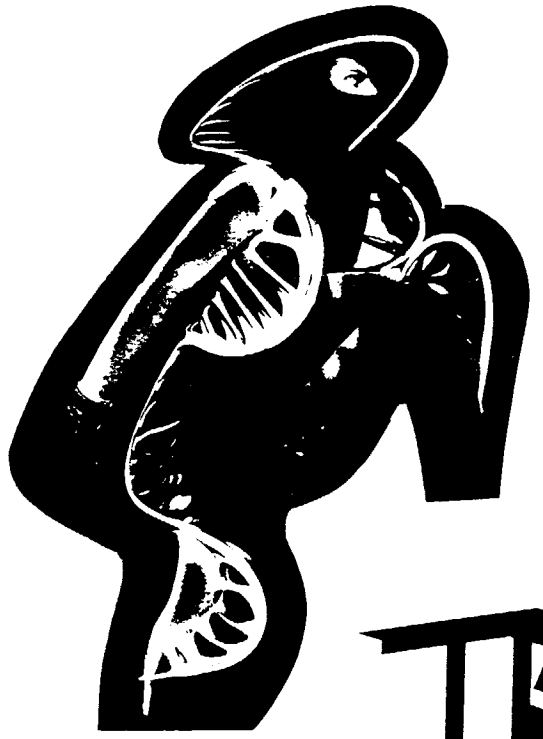

ACADÉMIE DE LILLE			Année : 1999
Spécialité : TOUTES SPÉCIALITÉS			
Épreuve : EDUCATION ESTHÉTIQUE			B.E.P.
N° du sujet : 99-2254	Temps maximum alloué : 1h30	Coefficient :	Folio 1/3

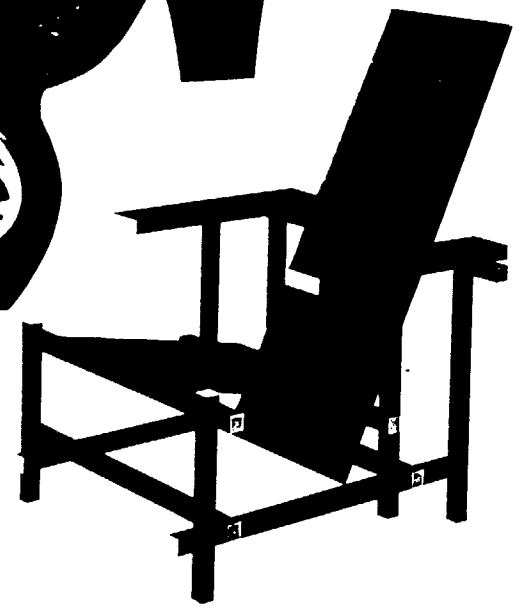
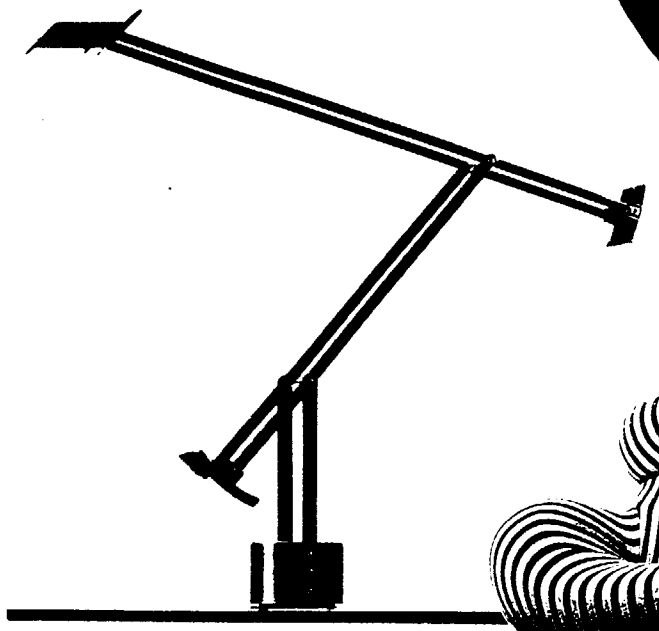
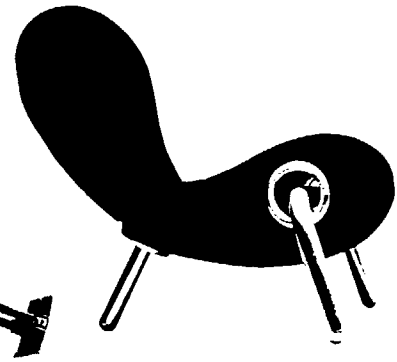
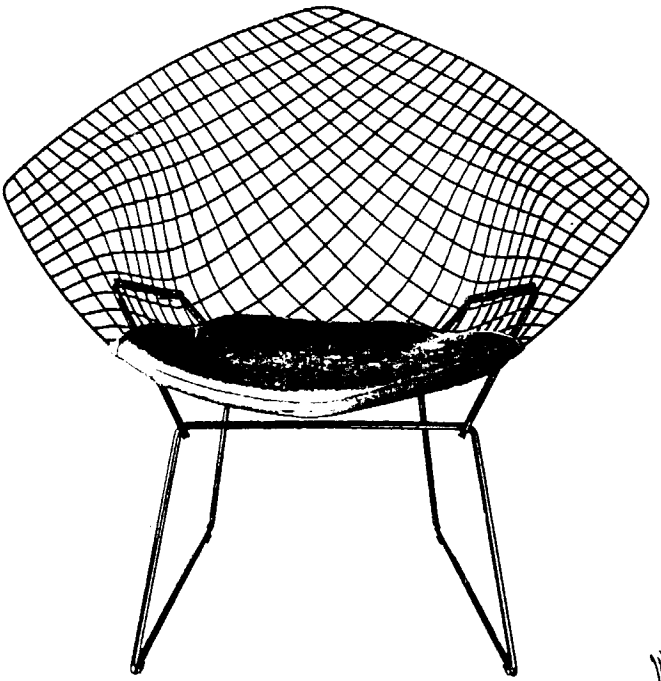
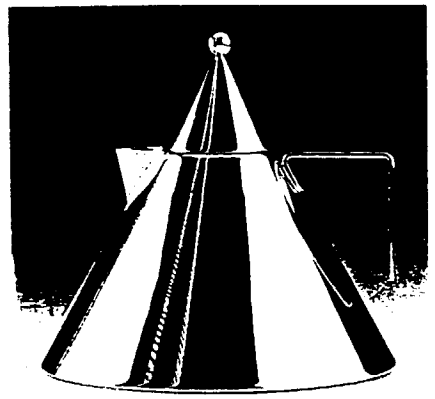
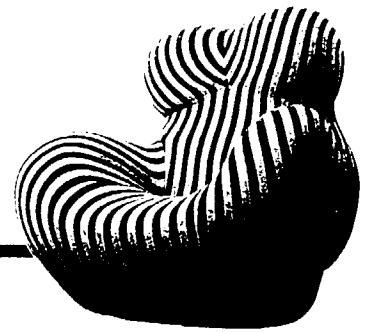
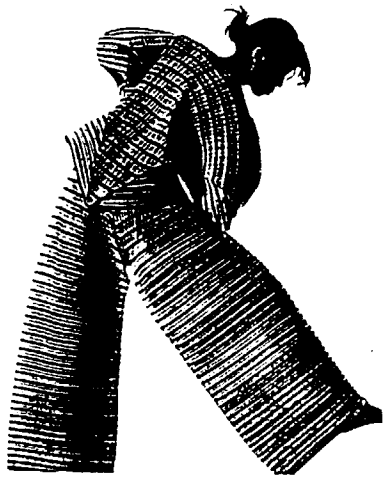
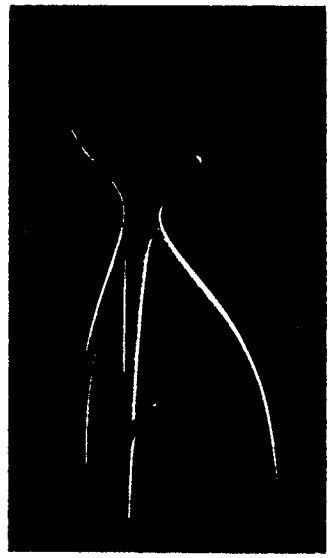
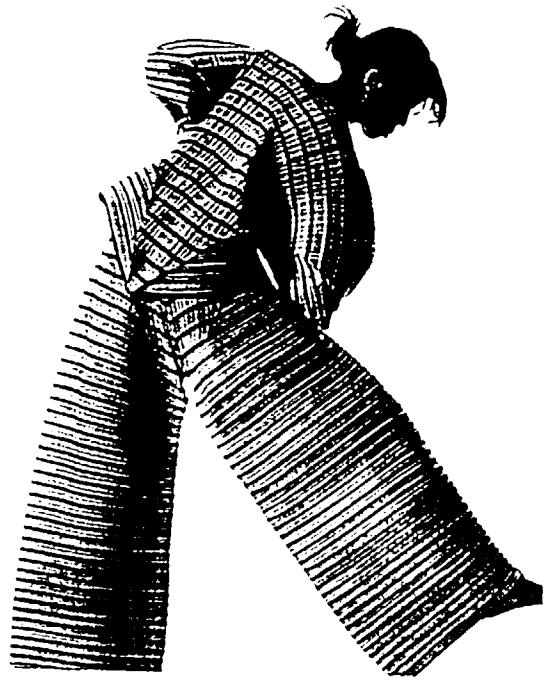
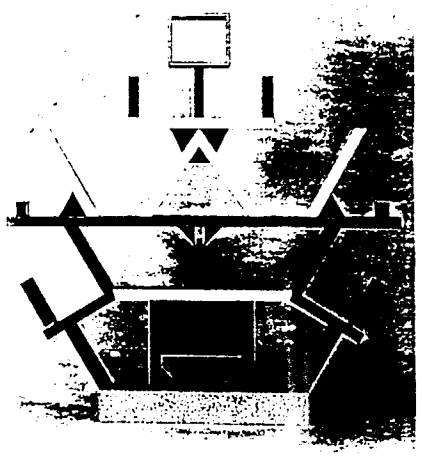
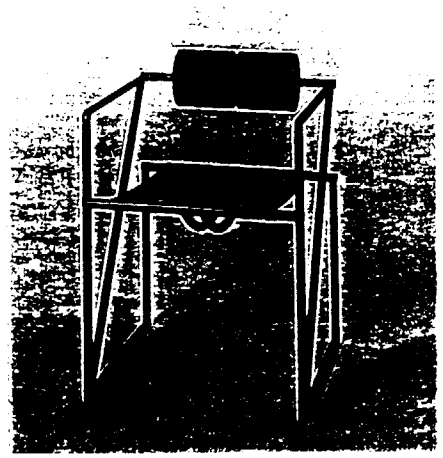
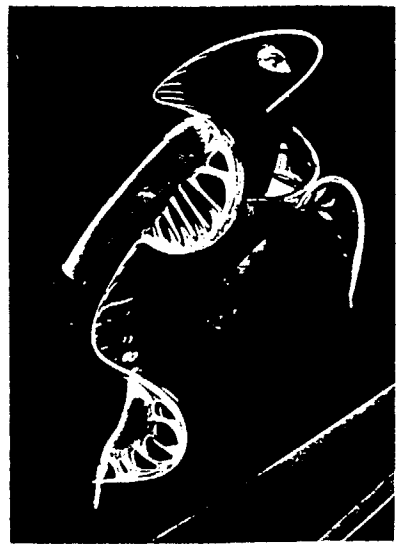

ACADÉMIE DE LILLE		Année : 1993	
Spécialité : TOUTES SPÉCIALITÉS			
Épreuve : EDUCATION ESTHÉTIQUE		B.E.P.	Folio 2/3
N° du sujet : 93 - 2254	Temps maximum alloué : 1 h 30	Coefficient :	

RECTOS

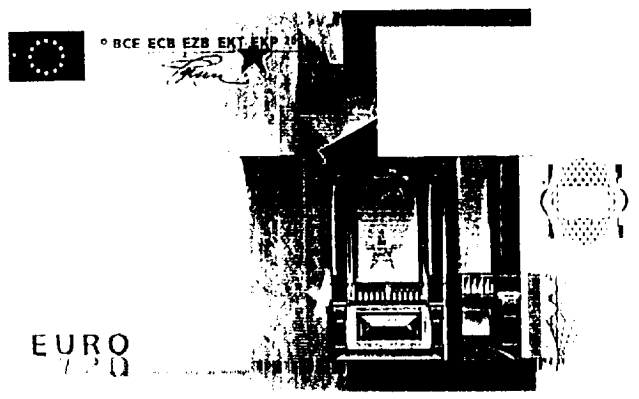

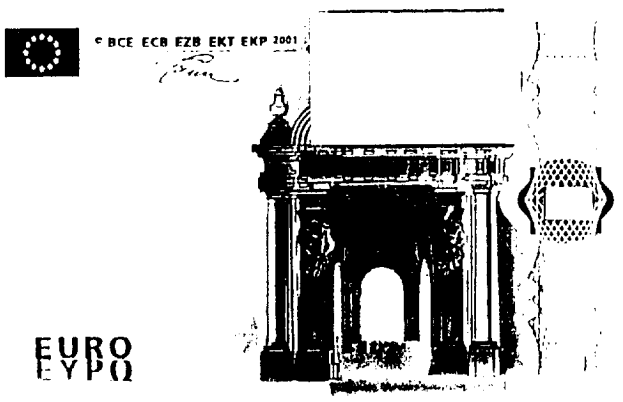

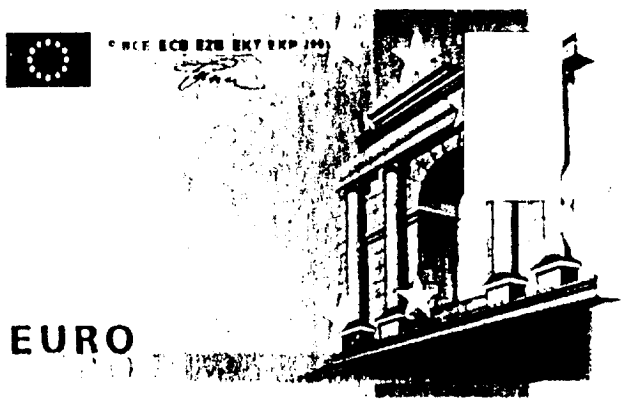

VERSOS

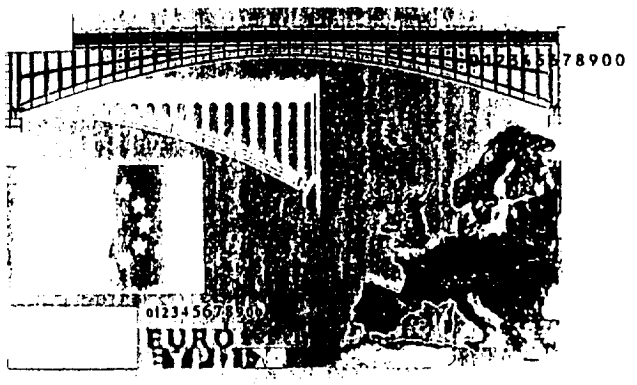

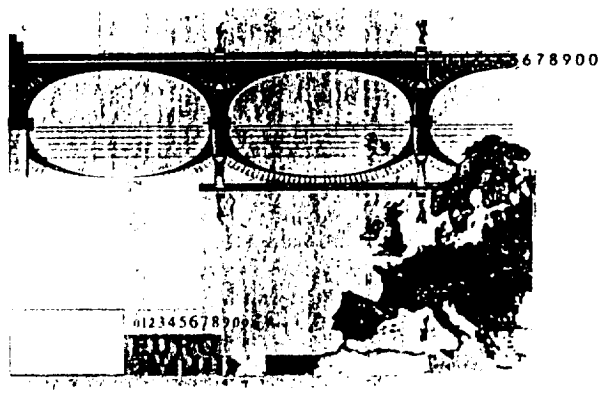

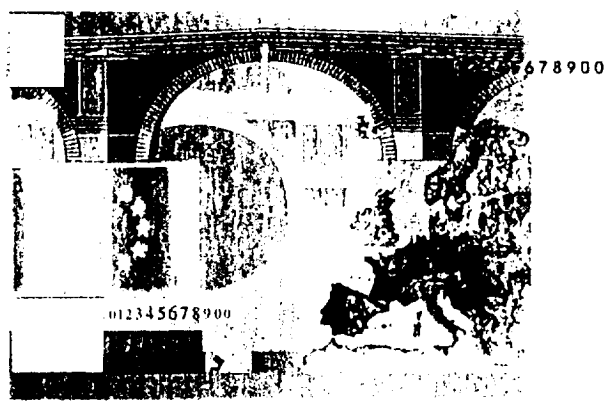

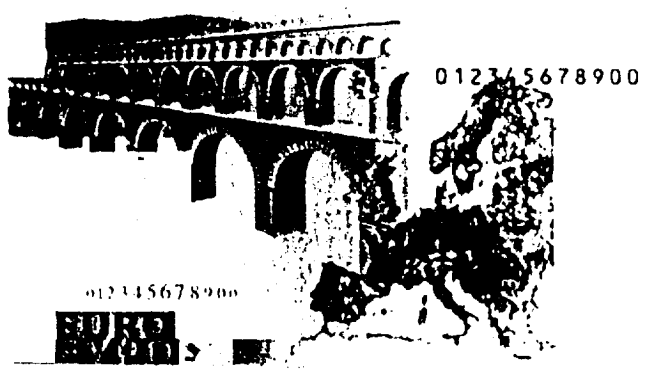

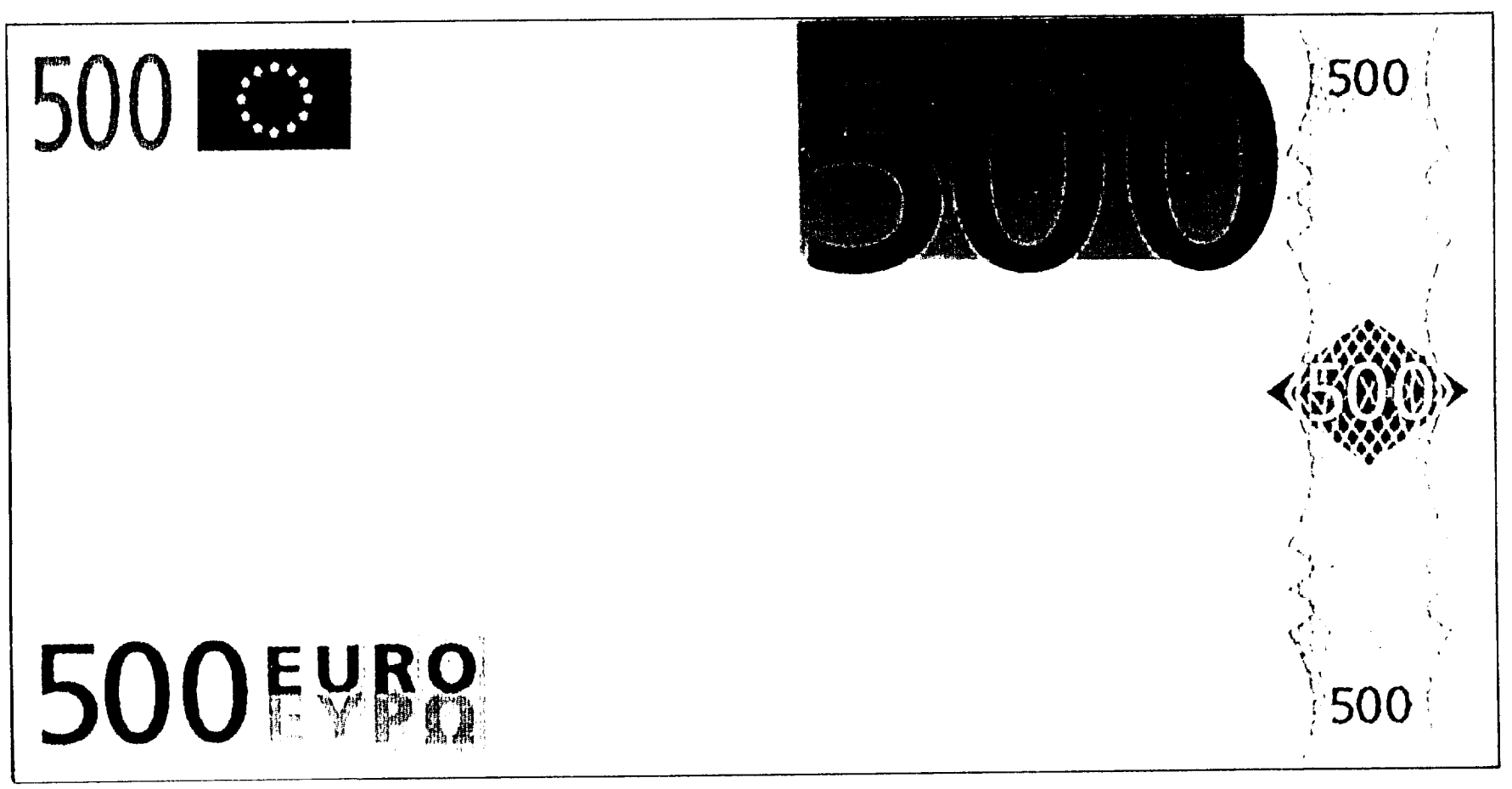

ACADÉMIE DE LILLE			Année : 1999	
Spécialité : TOUTES SPÉCIALITÉS				
Épreuve : EDUCATION ESTHÉTIQUE			B.E.P.	Folio 3/3
N° du sujet : 99-2254	Temps maximum alloué : 1h30	Coefficient :		